الجمهورية الجزائرية الديمقراطية الشعبية

ابتدائية غبش السايح | **اختبار الفصل الأول** | الموسم الدراسي : **2024/2023**

القسم : الثانية ابتدائي | **رياضيات** | التلميذ : .....

الأعداد و الحساب

1/ اكتب الأعداد بالحروف و الأرقام

- ..... سَبْعَةٌ وَ ثَمَانُونَ
- 58 .....

2/ أتمم كل عدد إلى العشرة الموالية

61 + ... = 70 | 77 + ... = 80 | 45 + ...= 50

المقادير و القياس

استعمل مسطرتك لقياس الأشرطة

..... سنتيمتر | ..... سنتيمتر | ..... سنتيمتر

الفضاء و الهندسة

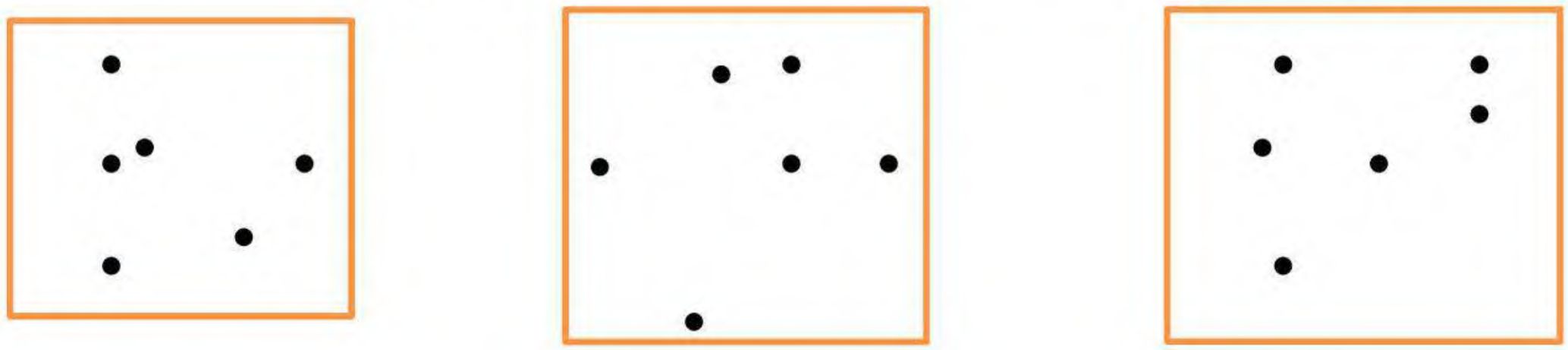

اربط النقط الثلاثة التي هي على استقامية في كل مرة

تنظيم معطيات

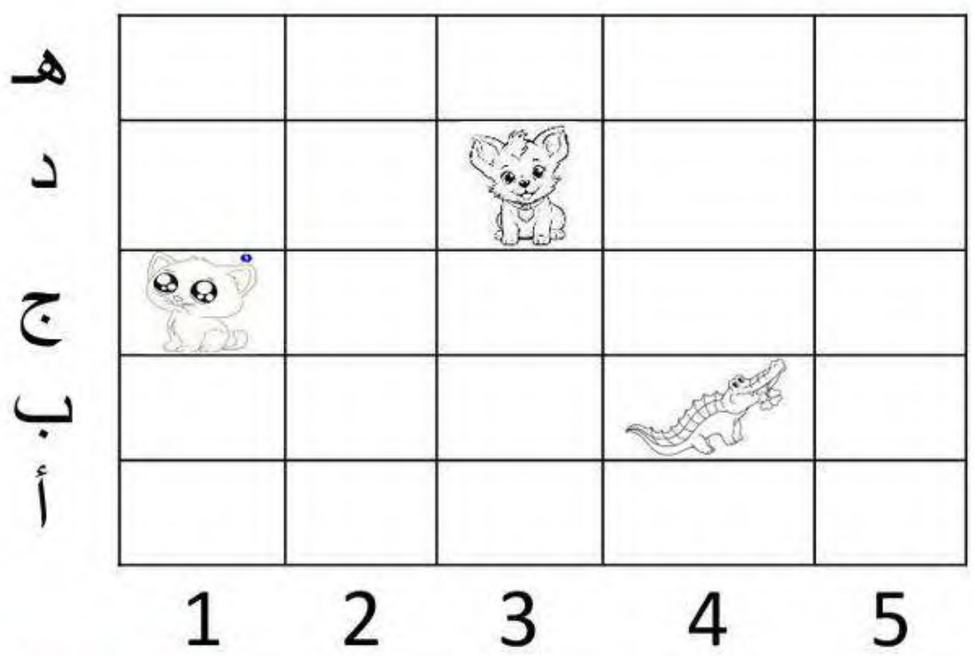

أجب بصحيح أو خطأ

الكلب في الخانة 3 د .....

القط في الخانة 1 هـ .....

التمساح في الخانة 4 ب .....

الإدماج

عند مهدي 23 كرية ، أعطى لأصدقائه 5 كريات .

كم كرية بقيت معه ؟

الجواب | **العملية**

صفحة الأستاذ أبو مهدي
الأستاذ أبو مهدي
الحبيب غريس