مشروع نماذج // يونس معبدي

إعداد : رفيقة شريف سعادي

كيف ندرس في القسم التحضيري ؟

كراس التطبيقات

خط ورياضيات

طبعة جديدة ومنقحة

تماشيا مع البرنامج الجديد

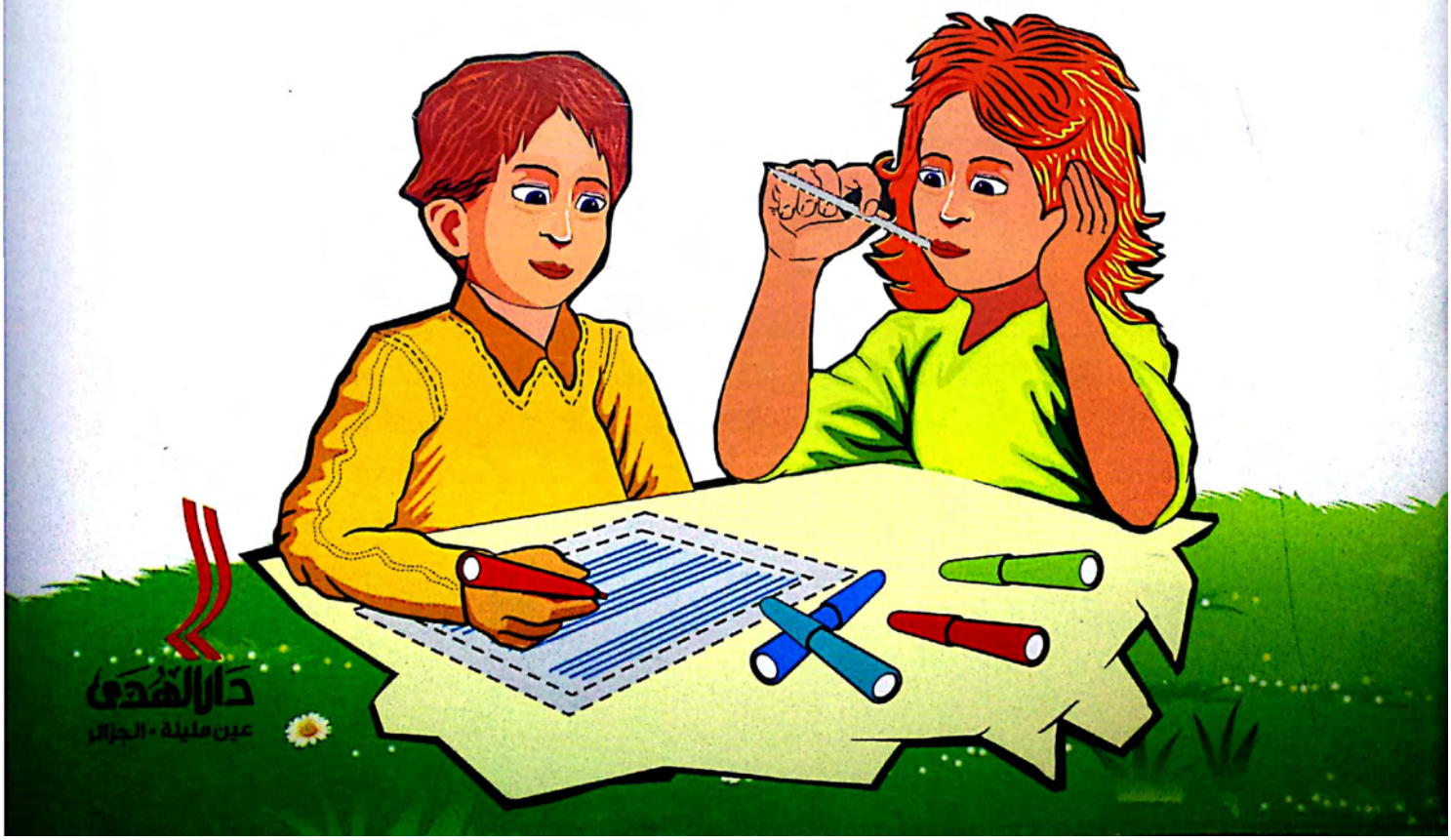

دار الهدى
عين مليلة - الجزائر

مشروع نماذج // يونس معبدي

رفيقة سعادي شريف

كيف ندرس في

القسم التحضيري

كراس التطبيقات

خط ورياضيات

طبعة جديدة مزيدة ومنقحة

تماشيا مع البرنامج الجديد

دار الهدى
عين مليلة - الجزائر

مشروع نماذج // يونس معبدي

حقوق الطبع محفوظة للناشر

دار الهدى
للطباعة والنشر والتوزيع
المنطقة الصناعية ص ب 193 عين مليلة – الجزائر
الهاتف: 032.44.95.47 / 032.44.92.00
الفاكس: 032.44.94.18
web: www.darelhouda. com
e.mail: darelhouda@yahoo.fr
facebook.com/darelhoudaed

عنوان الكتاب: كيف ندرس في القسم التحضيري
اسم المؤلف: رفيقة سعادي شريف
الحجم: 20 X 27
عدد الصفحات: 48
الرقم التسلسلي: 2001-962
رقم الإيداع القانوني: 2001-1362
ردمك: 978-9961-60-371-0

الفروع

عين مليلة - طريق باتنة
- الحي البلدي
الهاتف: 030.34.46.85 الفاكس: 030.34.46.84

قسنطينة حي كوحيل لخضر
الهاتف: 032.44.83.57 الفاكس: 032.44.92.67

الجزائر - 01 شارع أوراس بشير جنان الزيتون
الهاتف: 031.92.22.08 الفاكس: 031.92.27.08

- 02 شارع أحمد محند باب الواد
الهاتف: 021.96.23.40 الفاكس: 021.96.61.11
0560.90.05.51/ 021.96.97.89 / 021.96.62.20
تلفاكس: 021.83.13.07

وهران 09 نهج الدكتور بن زرجب الحراش
الهاتف: 041.29.50.57 الفاكس: 041.29.18.47

تمنراست حي الحفرة بالقسم 219
الهاتف: 029.34.76.24

مشروع نماذج // يونس معبدي

صورة

الاسم:.....

اللقب:.....

السنة التحضيرية:.....

مشروع نماذج // يونس معبدي

المقدمة

إنّ نشاط الخط التشكيلي في أقسام التحضيري يعتمد على تدريب الطفل على مسك القلم والتخطيط به، واتباع الاتجاه المقصود ومعرفة استخدام الورق، وبهذا نكون قد أعددناه نفسيا وحركيا على ممارسة الكتابة الحقيقية مستقبلا.

أمّا بالنسبة للرياضيات فتعتبر من النشاطات الهامة التي ينبغي العناية بها والتركيز عليها، غير أنّ مضامينها في هذا المستوى من التعليم لا تهدف إلى إكساب الأطفال المعلومات والمفاهيم الرياضية بقدر ما تهدف إلى تنمية قدراتهم العقلية وتربية تفكيرهم وتنمية ملاحظاتهم في فهم ظواهر المحيط وتنظيم الفضاء.

وهكذا يكون هدفنا من الاهتمام بالرياضيات في هذا المستوى من التعليم هو تطوير كل إمكانيات الطفل لتكوين شخصيّته وإعطائه أحسن الحظوظ من أجل النجاح في مدرسته وفي حياته اليومية.

مشروع نماذج // يونس معبدي

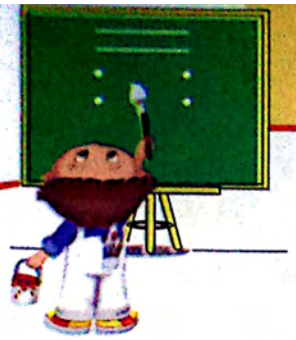

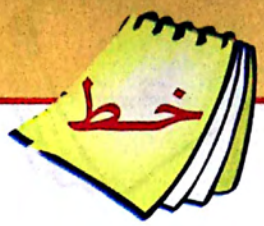

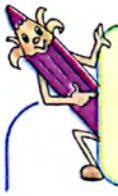

فوق - تحت

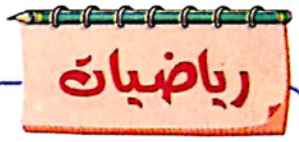

- لوّن بالأحمر الدب الذي يوجد فوق الطاولة.
- لوّن بالأزرق الدب الذي يوجد تحت الطاولة.

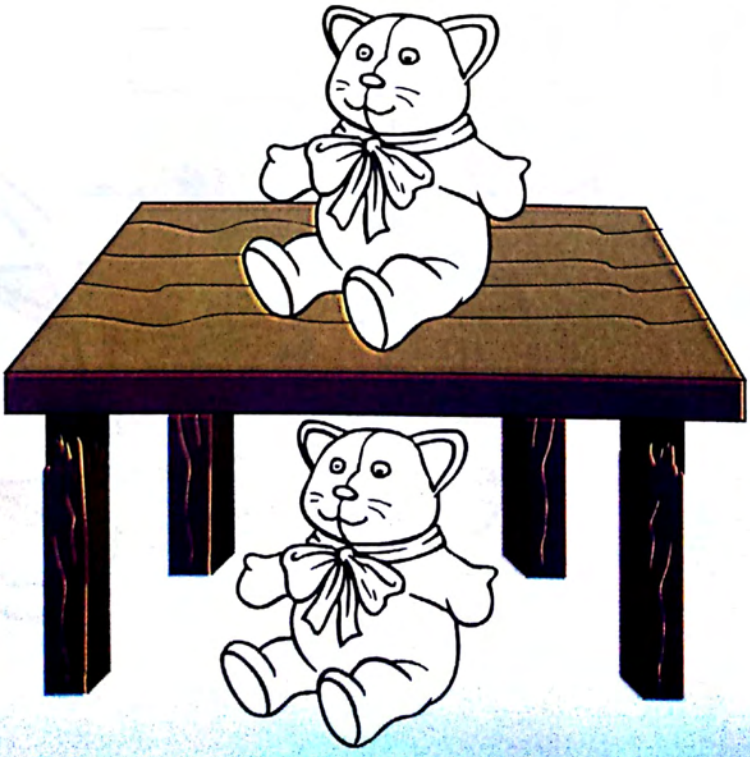

مشروع نماذج // يونس معبدي

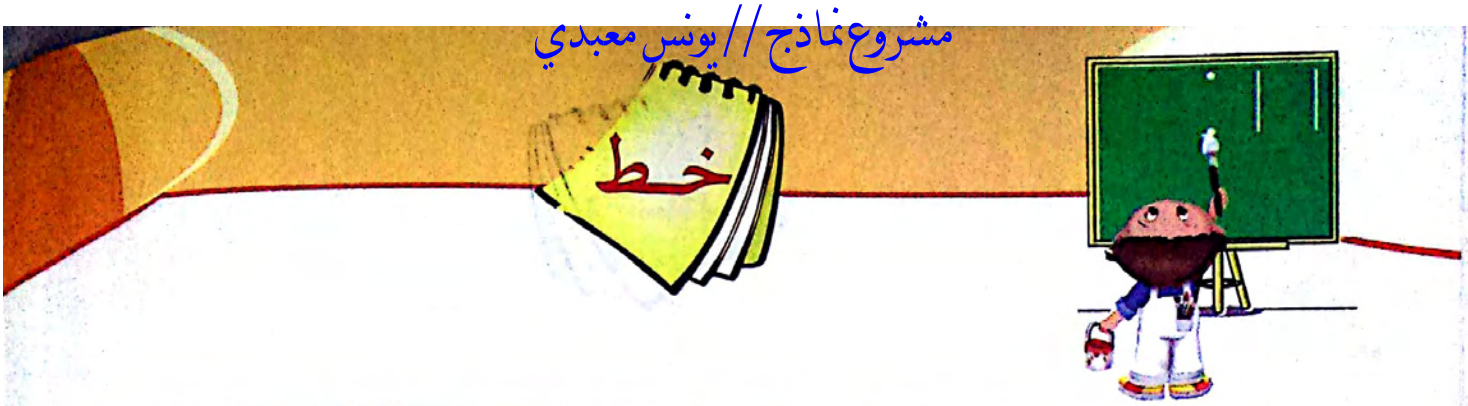

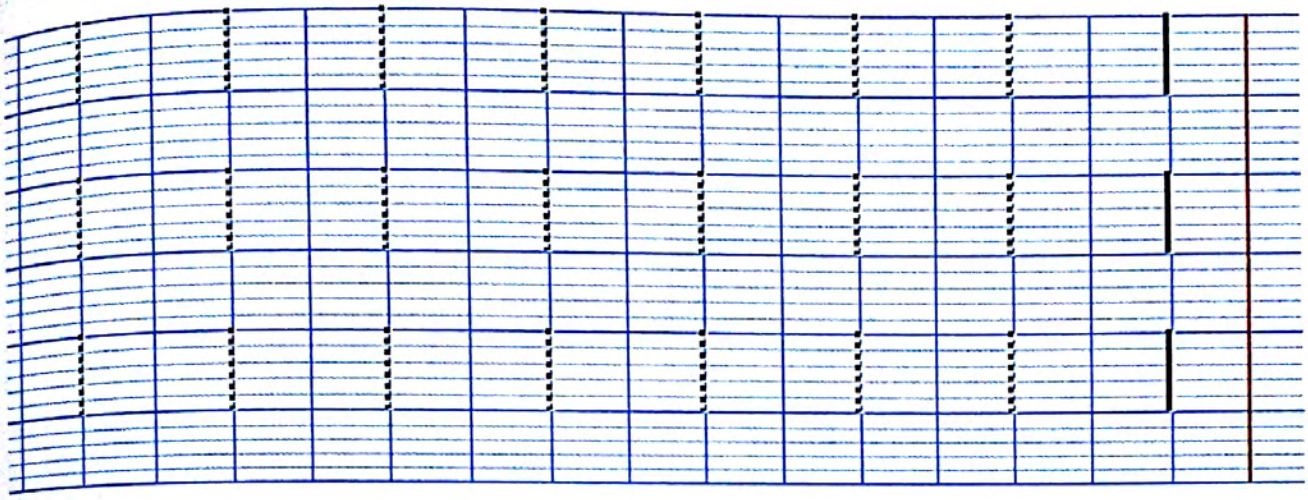

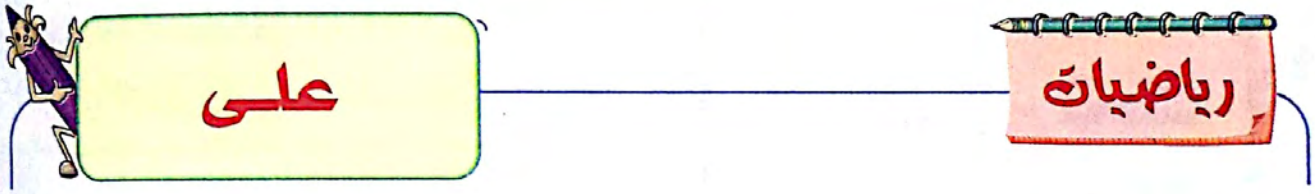

◁ ضع إشارة + في خانـة الحذاء الذي يوجد على الرف.

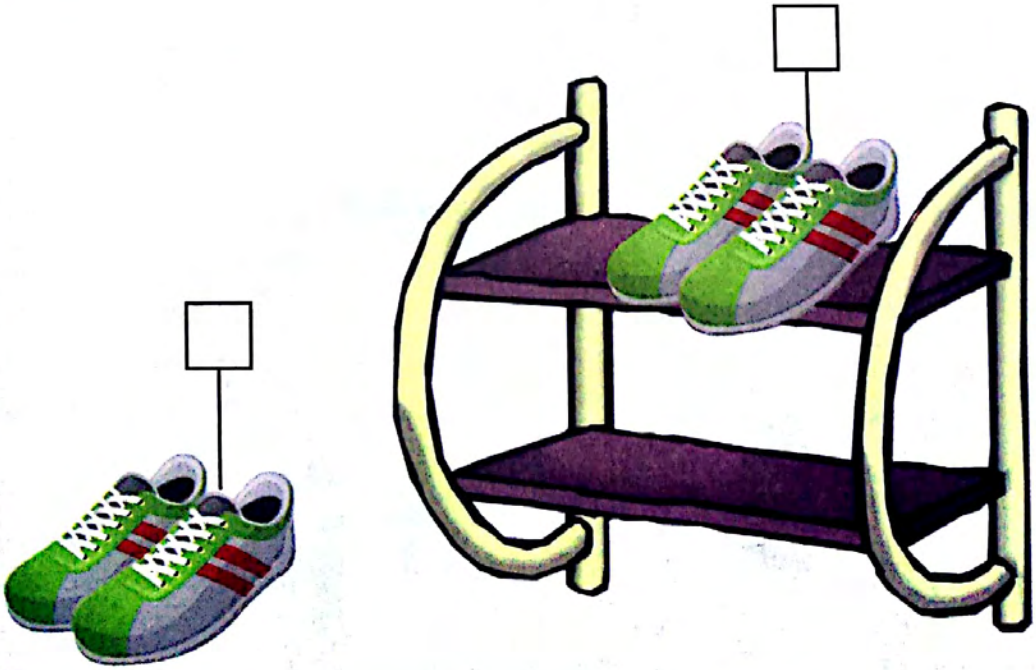

مشروع نماذج // يونس معبدي

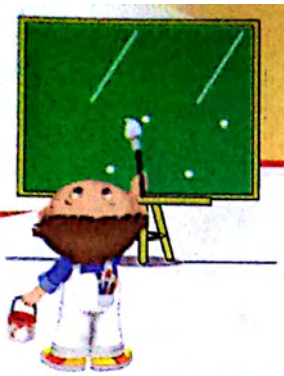

خط

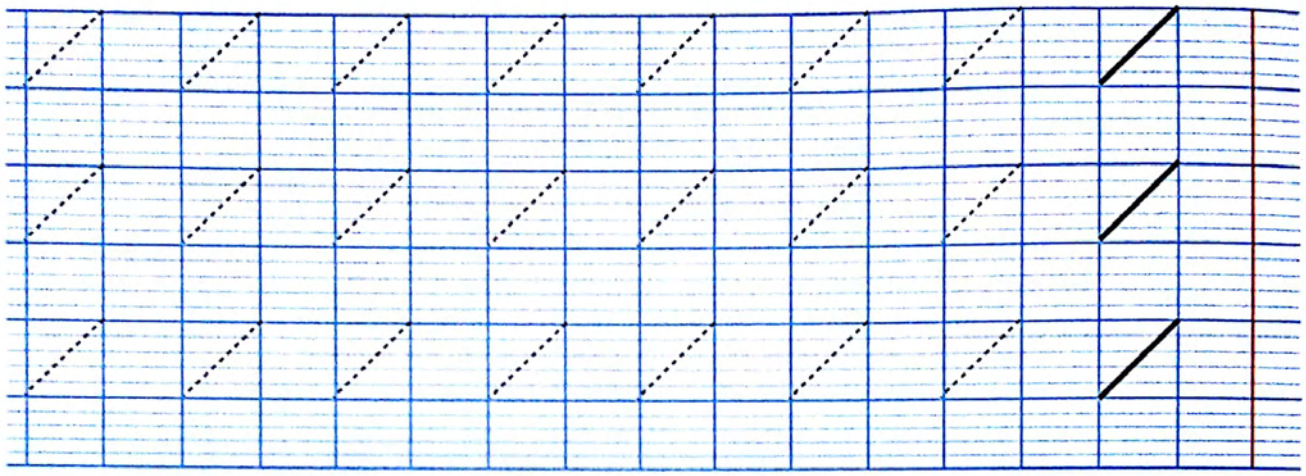

رياضيات

أعلى - أسفل

- لوّن العصفور الذي يوجد أعلى الفيل باللون الأحمر.
- لوّن العصفور الذي يوجد أسفل الفيل باللون الأزرق.

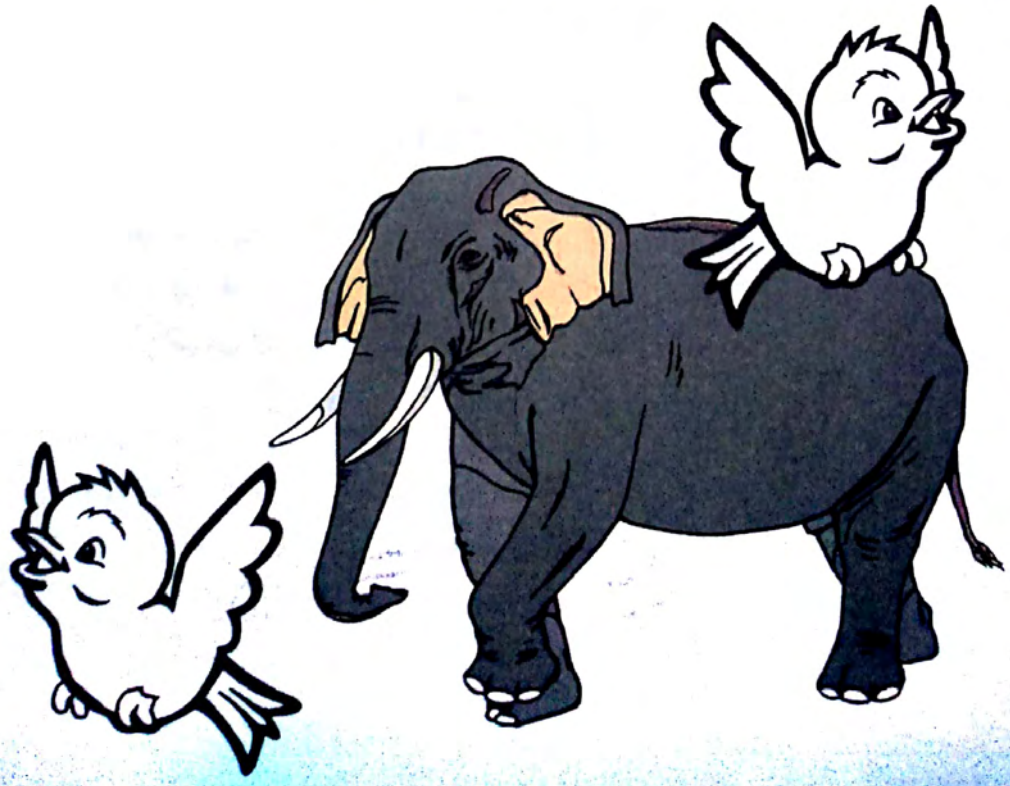

مشروع نماذج // يونس معبدي

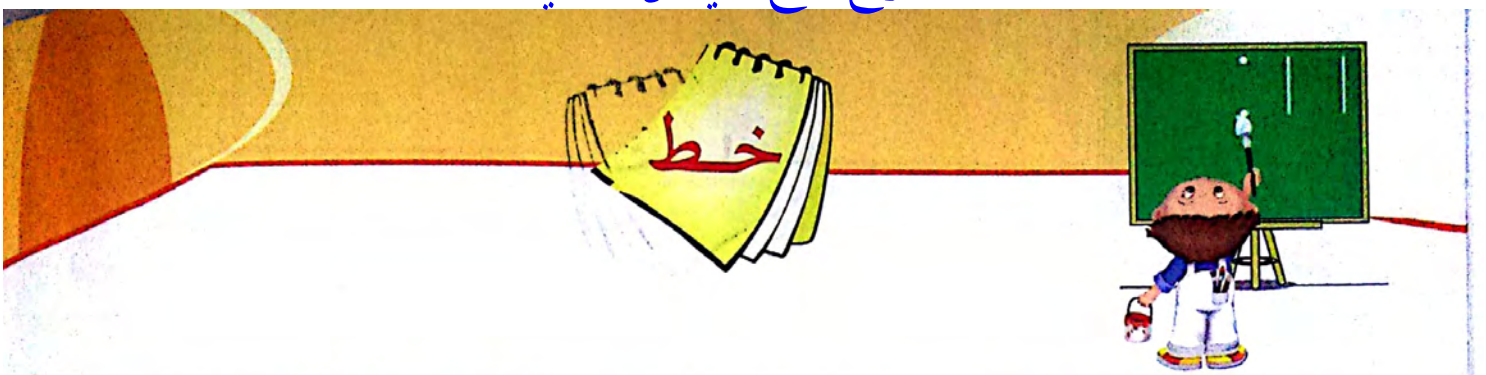

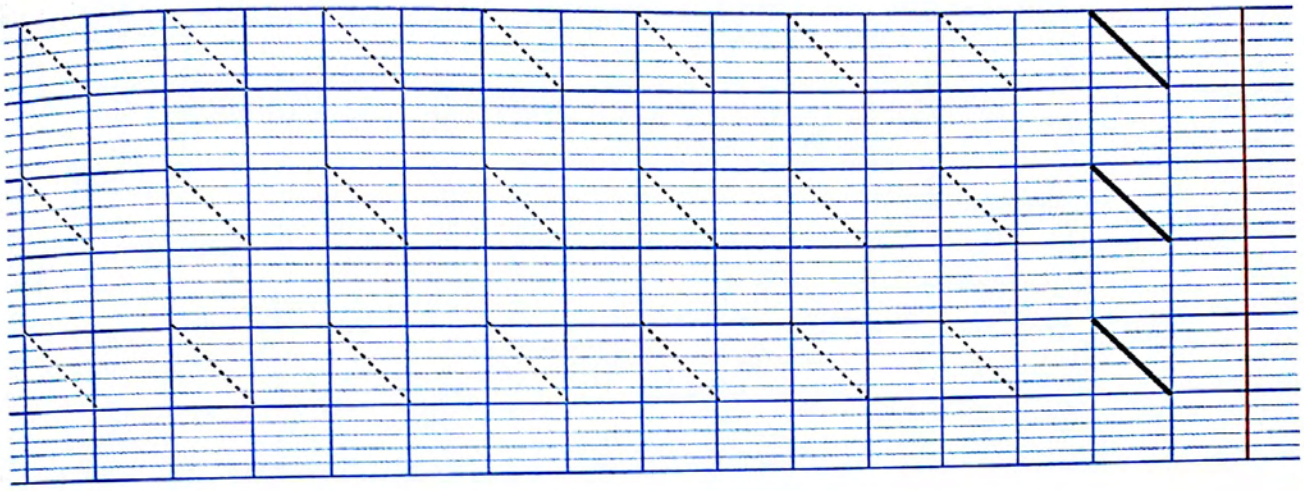

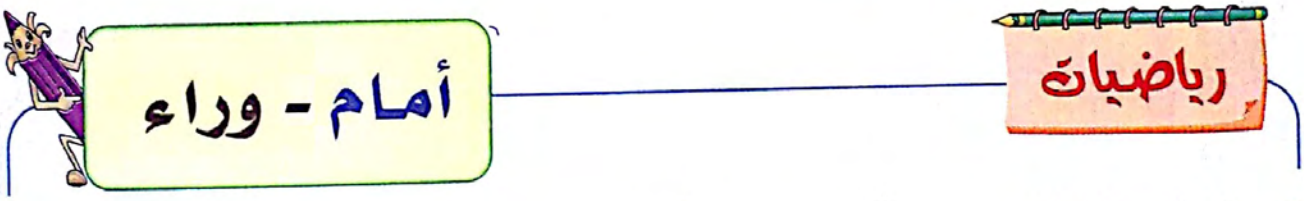

- لوّن الحيوان الذي يوجد أمام البنت بالأزرق.
- لوّن الحيوان الذي يوجد وراءها بالبني.

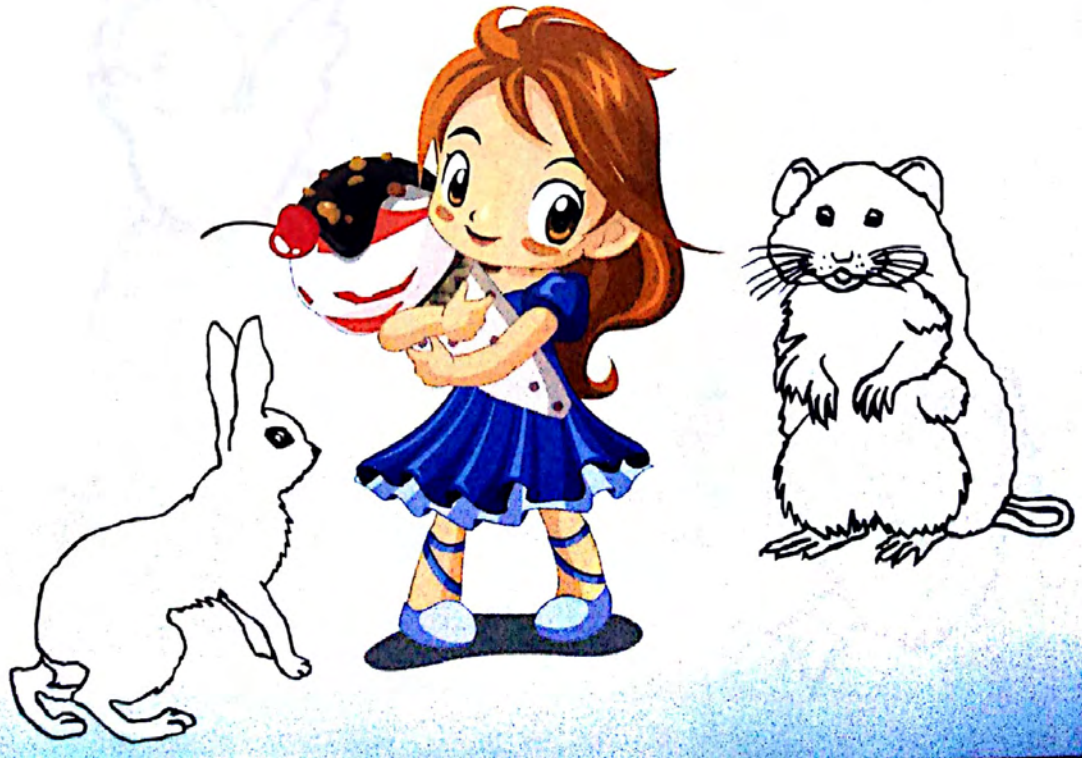

مشروع نماذج // يونس معبدي

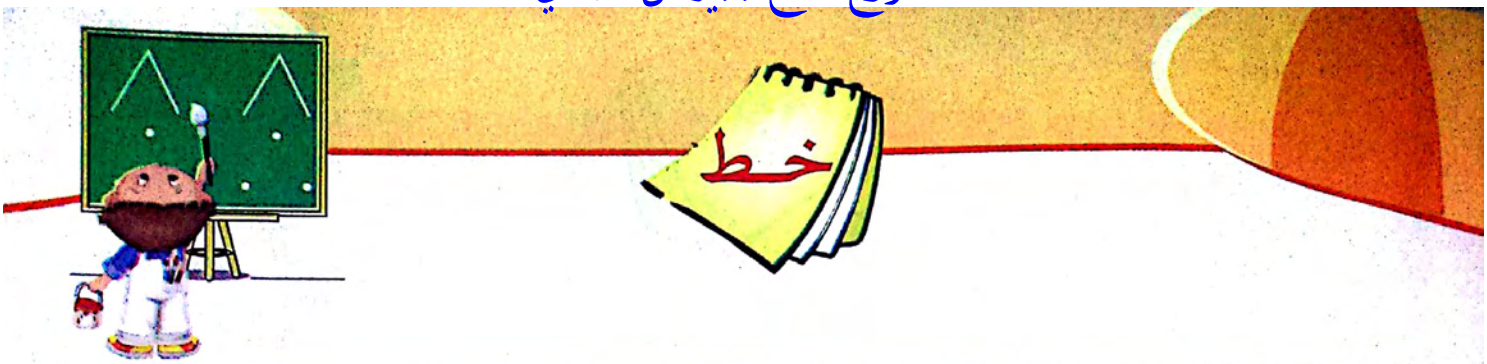

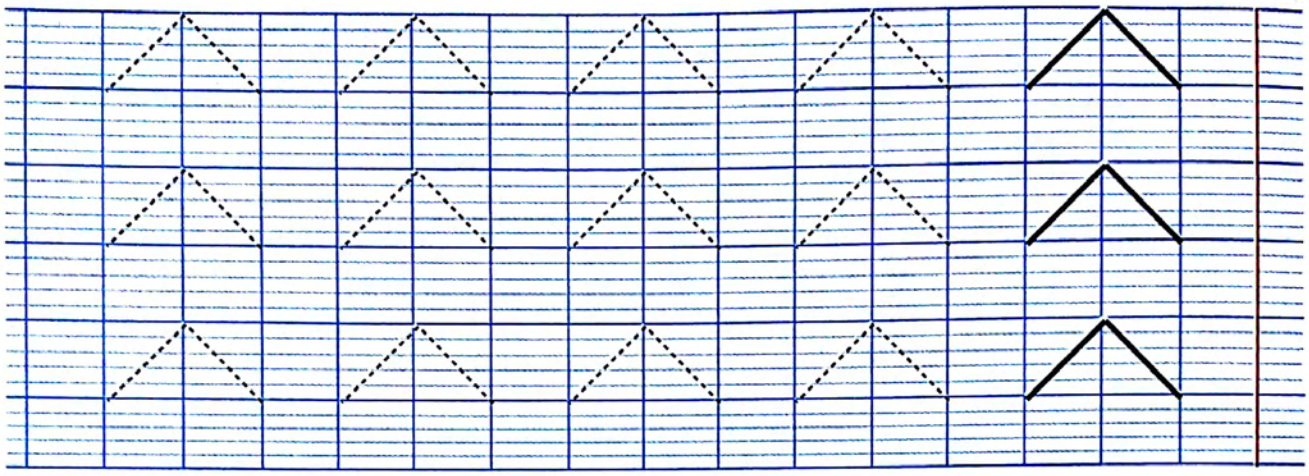

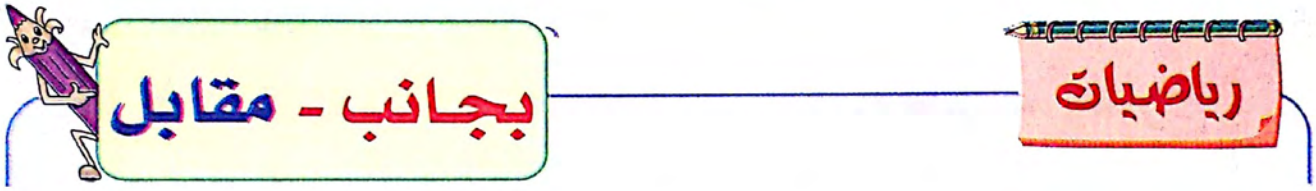

- ضع إشارة × في خانة الممرضة التي تقابل الطبيب.
- ضع إشارة + في خانة الممرضة التي توجد بجانب الطبيب.

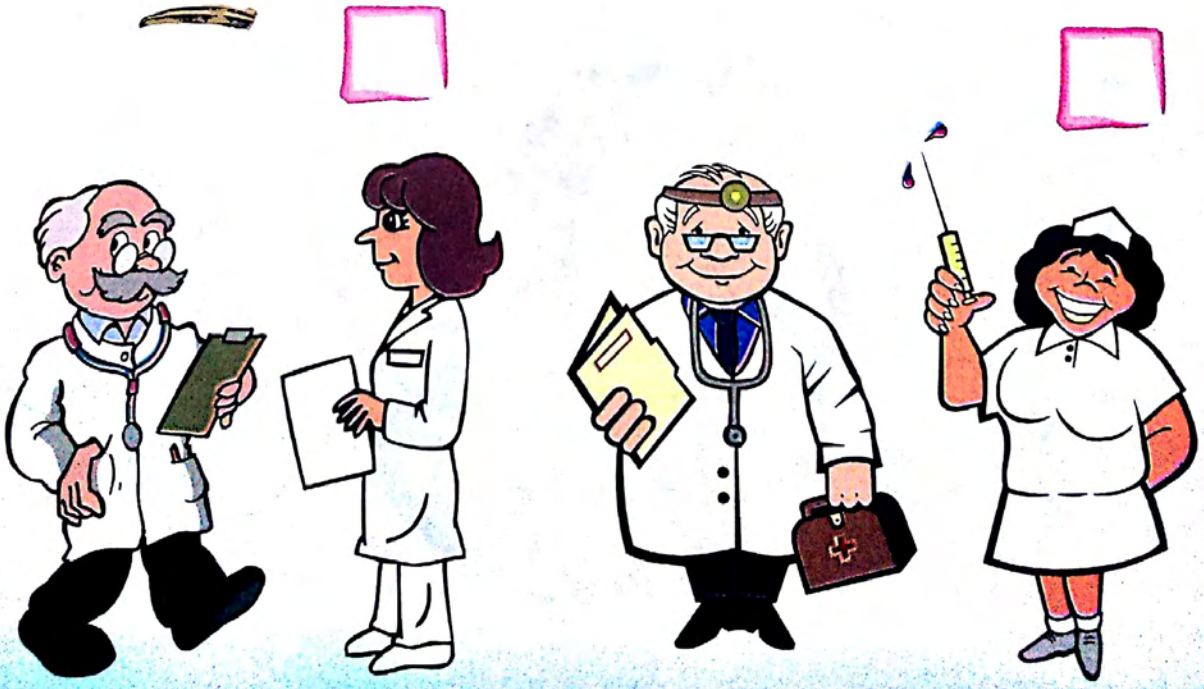

مشروع نماذج // يونس معبدي

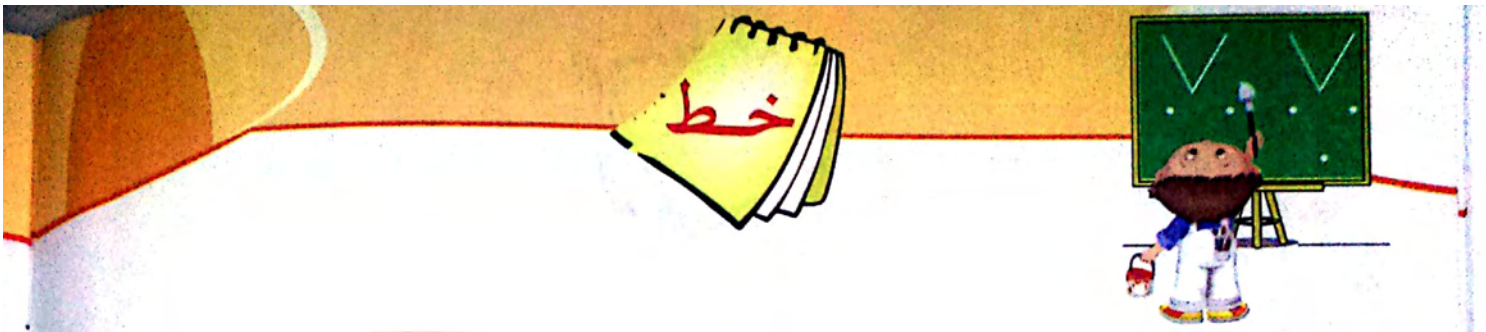

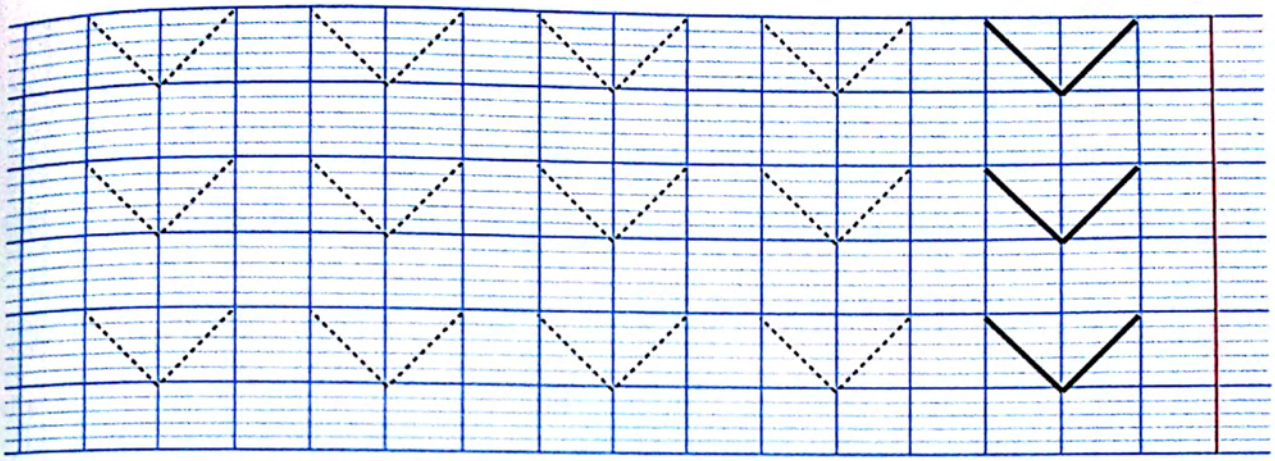

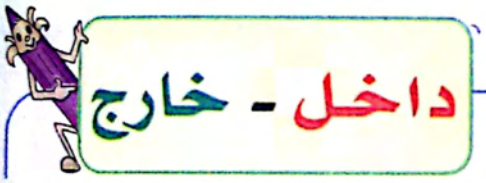

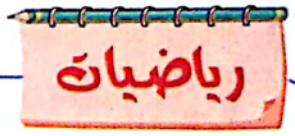

- لوّن الإجاص الذي يوجد داخل القفة بالأحمر.
- لوّن الإجاص الذي يوجد خارج القفة بالأخضر.

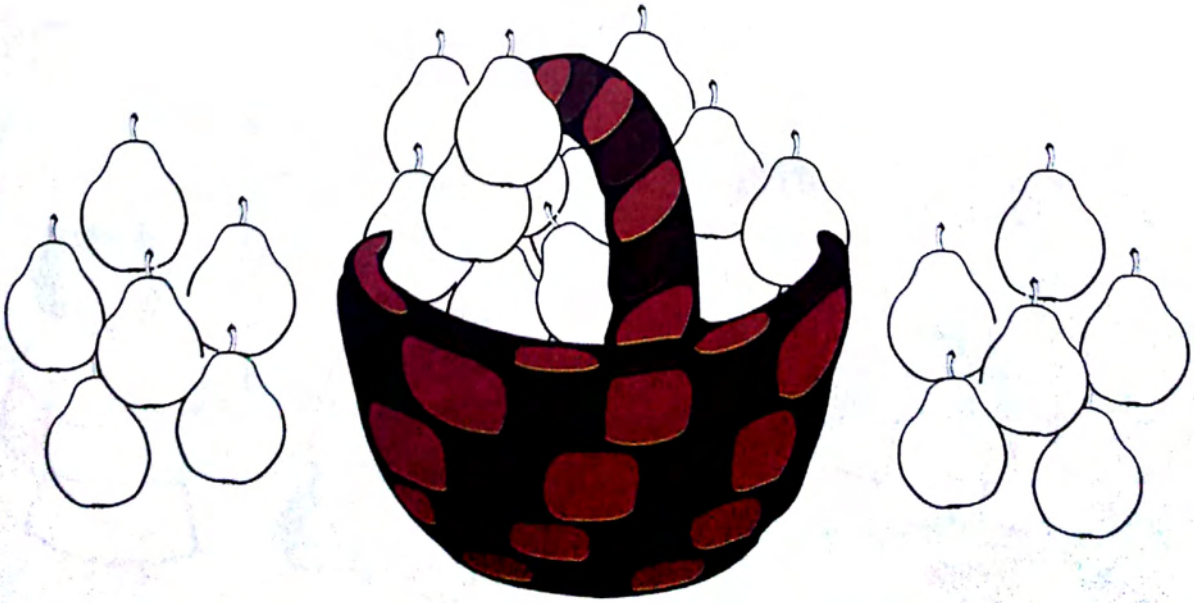

مشروع نماذج // يونس معبدي

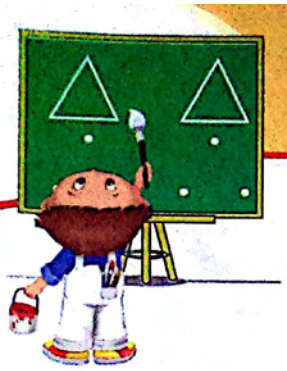

خط

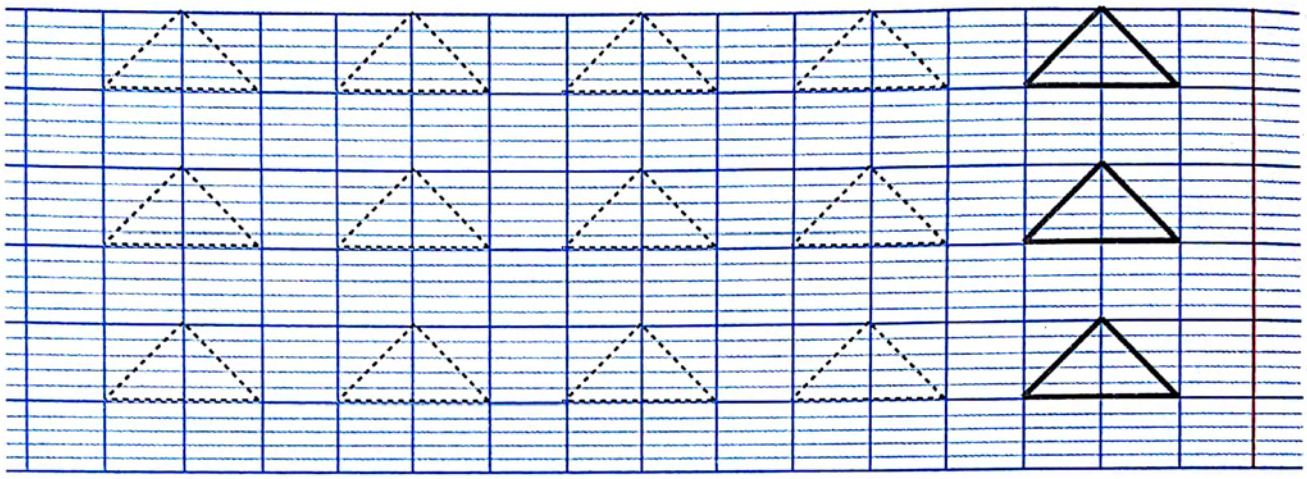

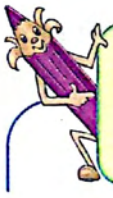

الحد من

رياضيات

كوّن مجموعة الطيور

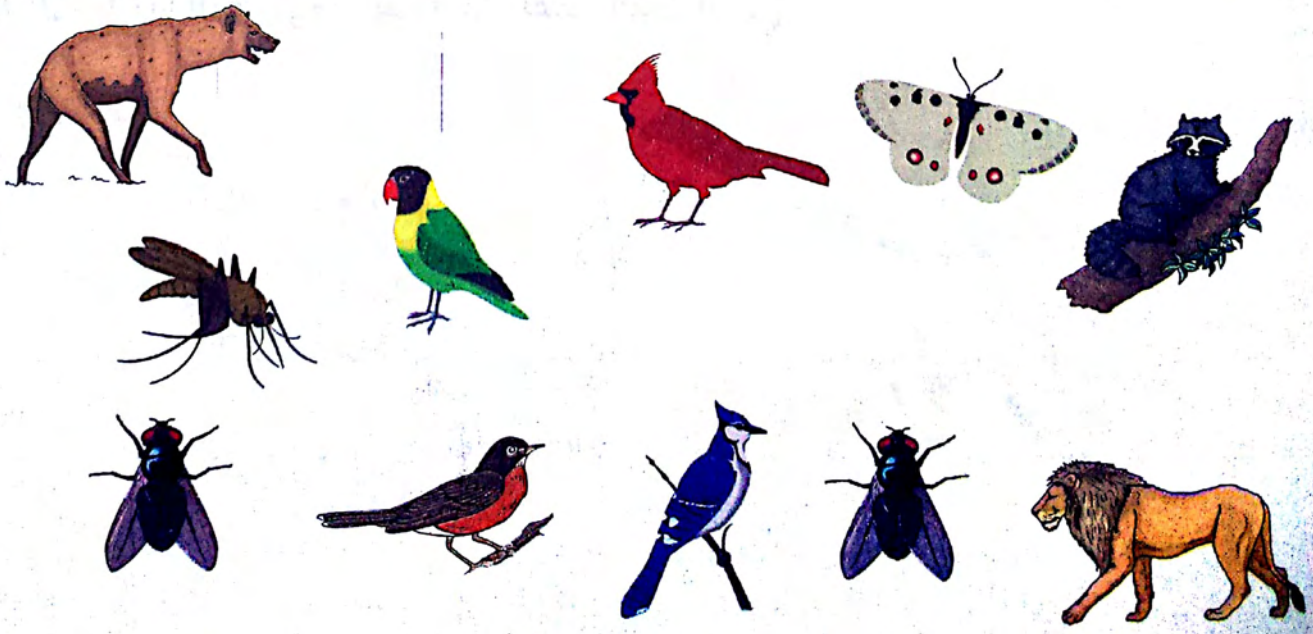

مشروع نماذج // يونس معبدي

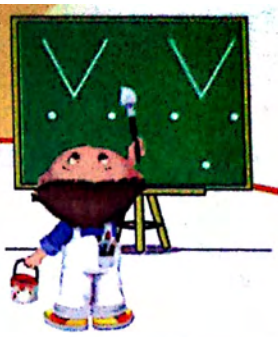

خط

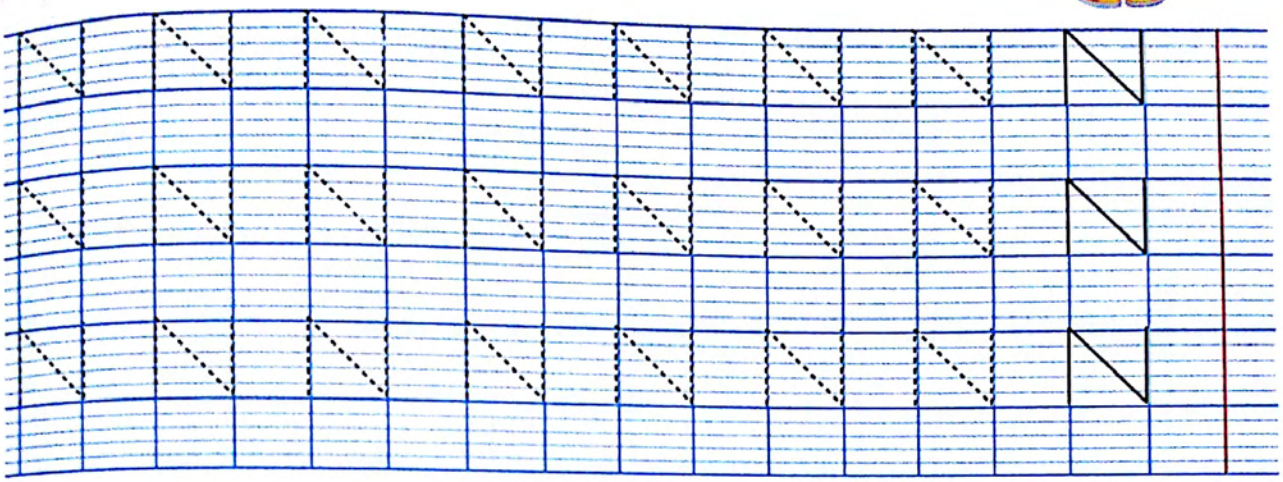

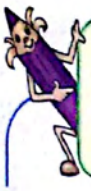

رياضيات

قريب من - بعيد عن

◀ لوّن الفأر الذي يوجد قريبا من القط باللون بالأحمر.

◀ لوّن الفأر الذي يوجد بعيدا عن القط باللون البنـي.

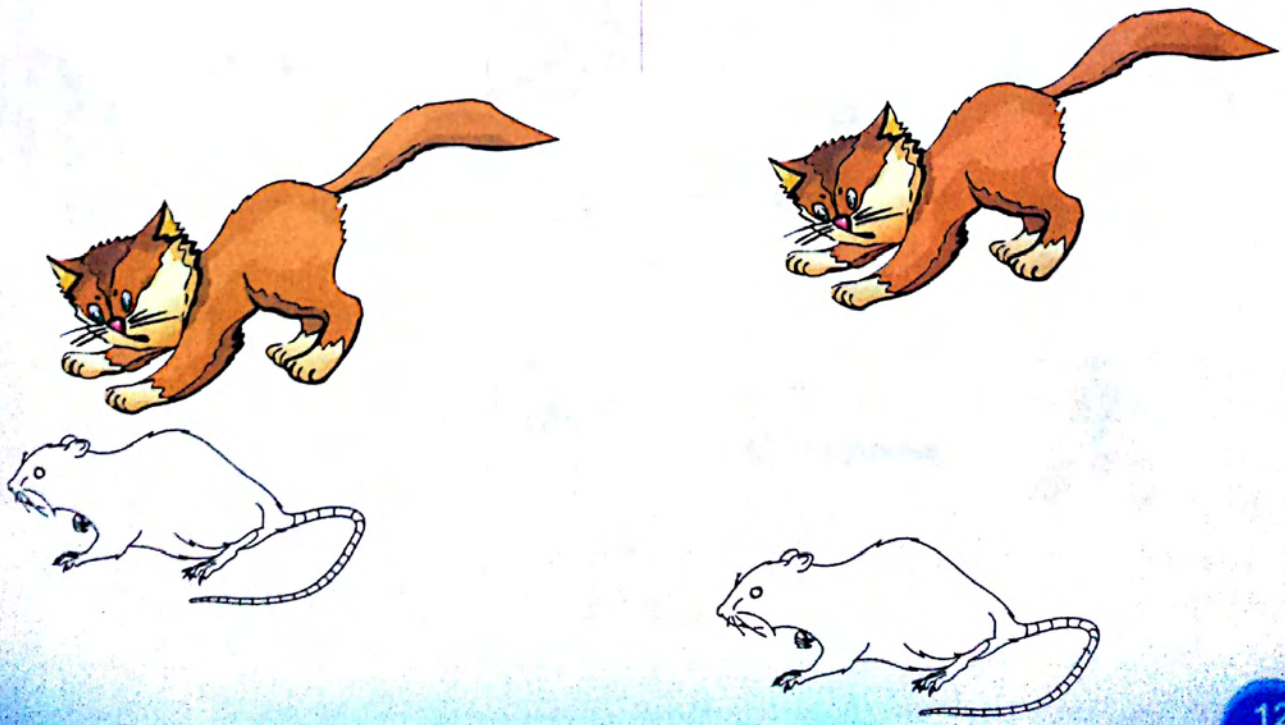

مشروع نماذج //يونس معبدي

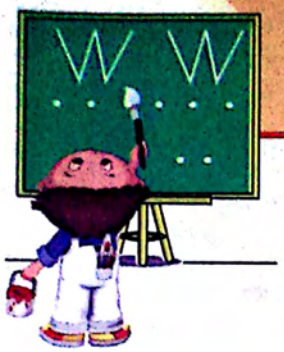

خط

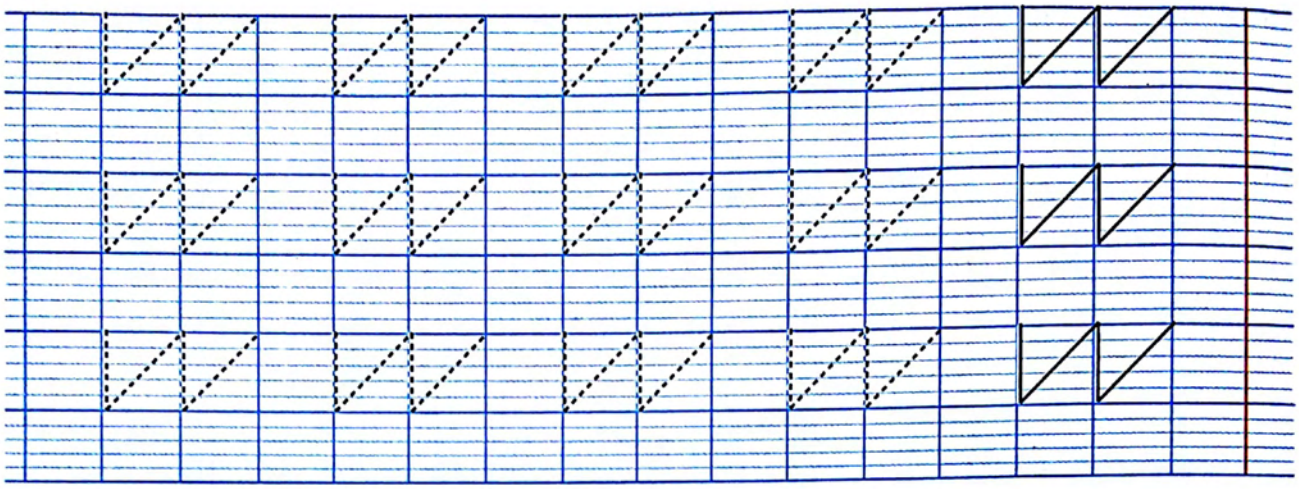

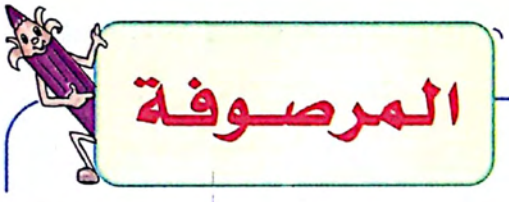

المرصوفة

رياضيات

ارسم الطريق الذي يسير عليه الكلب للوصول إلى العظم.

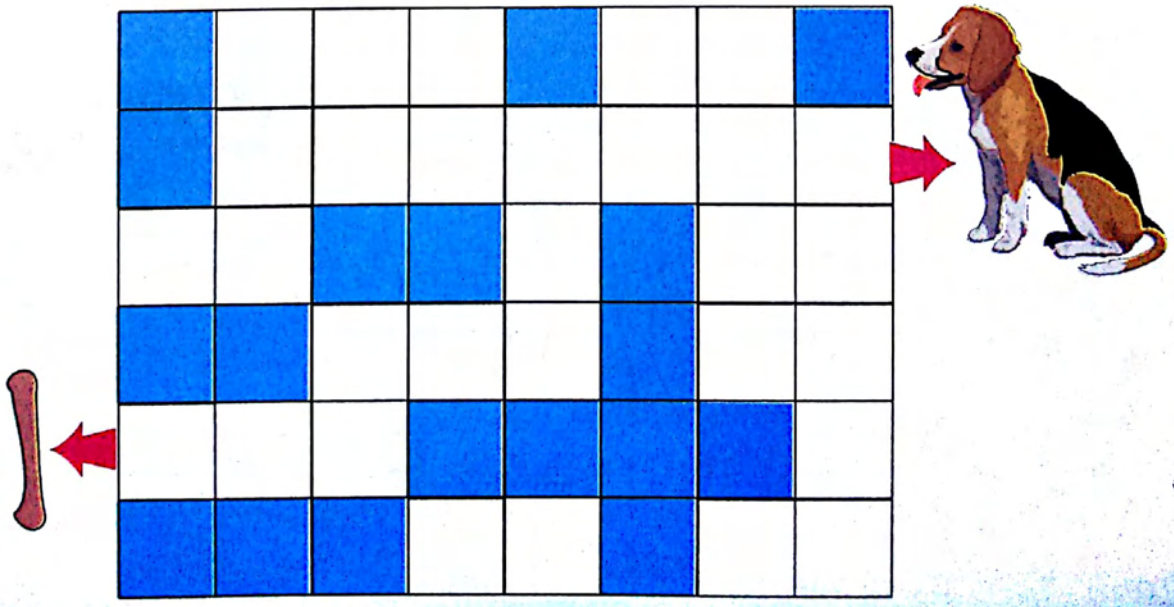

مشروع نماذج // يونس معبدي

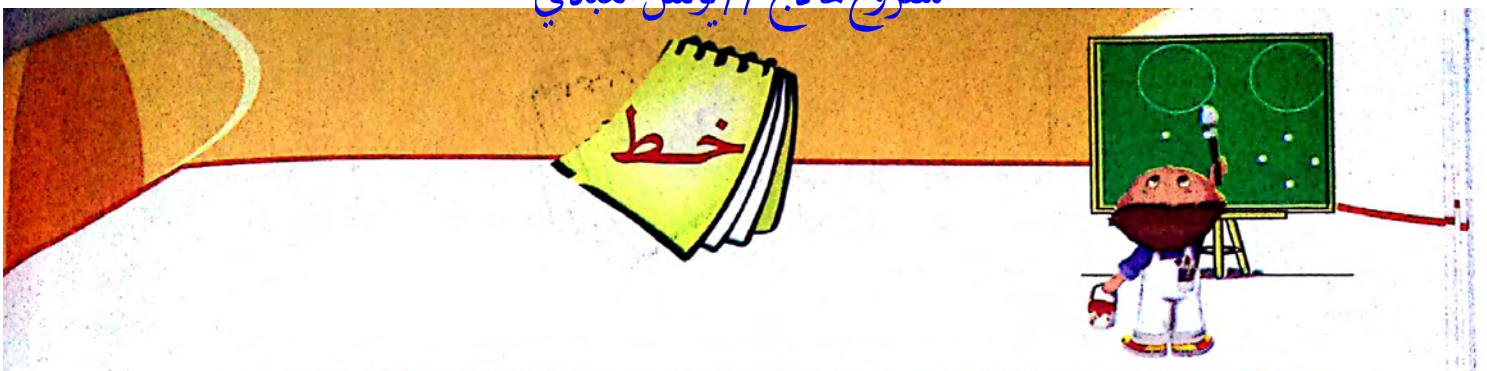

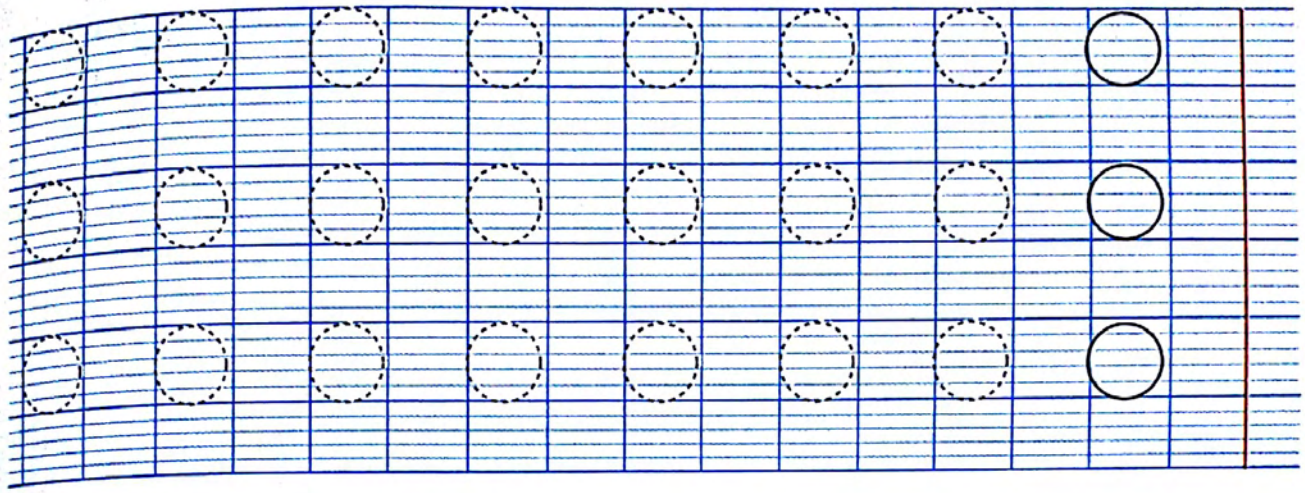

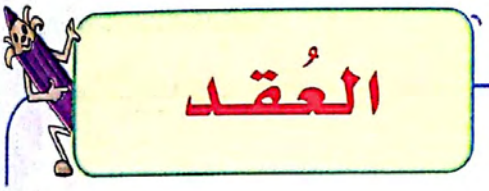

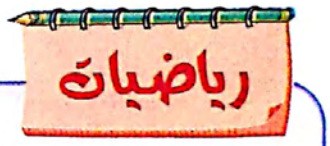

◀ أكمل رسم العقد.

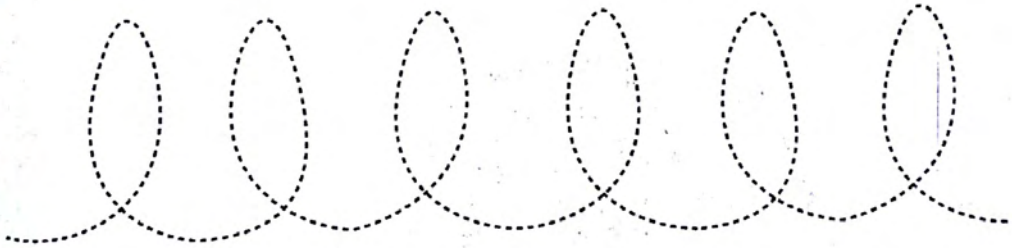

◀ لوّن العقد.

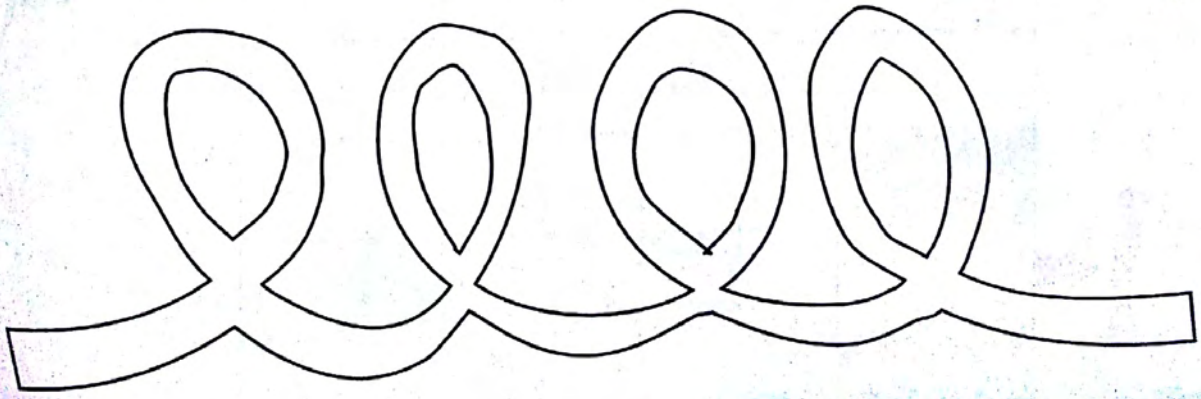

مشروع نماذج // يونس معبدي

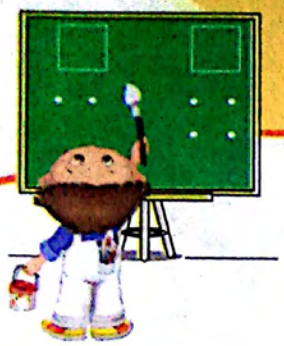

خط

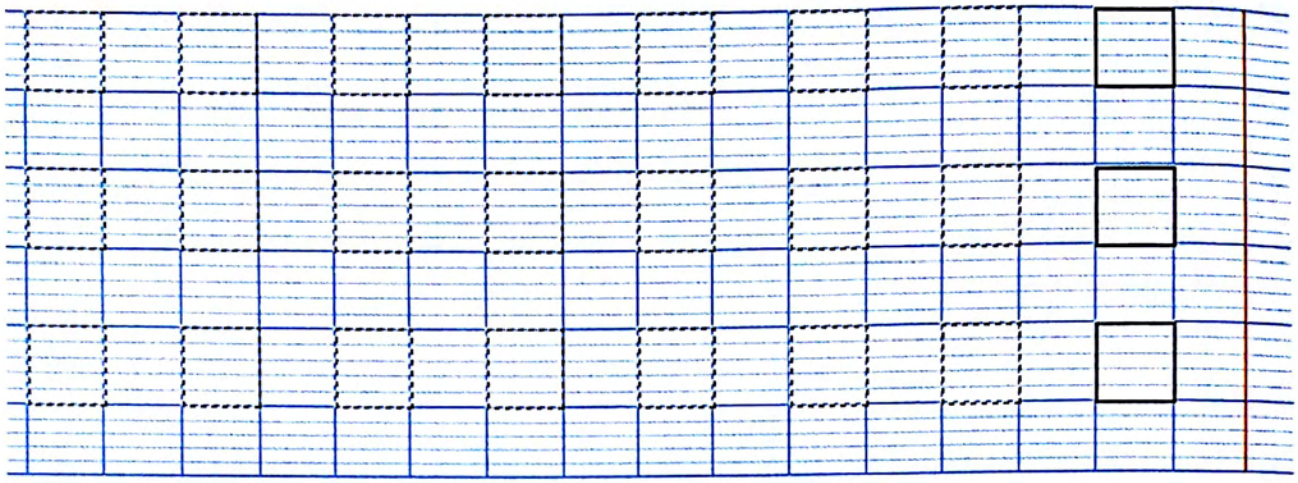

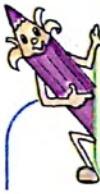

الخطوط

رياضيات

ارسم الطريق الذي يسير عليه الرجل لجمع التفاح.

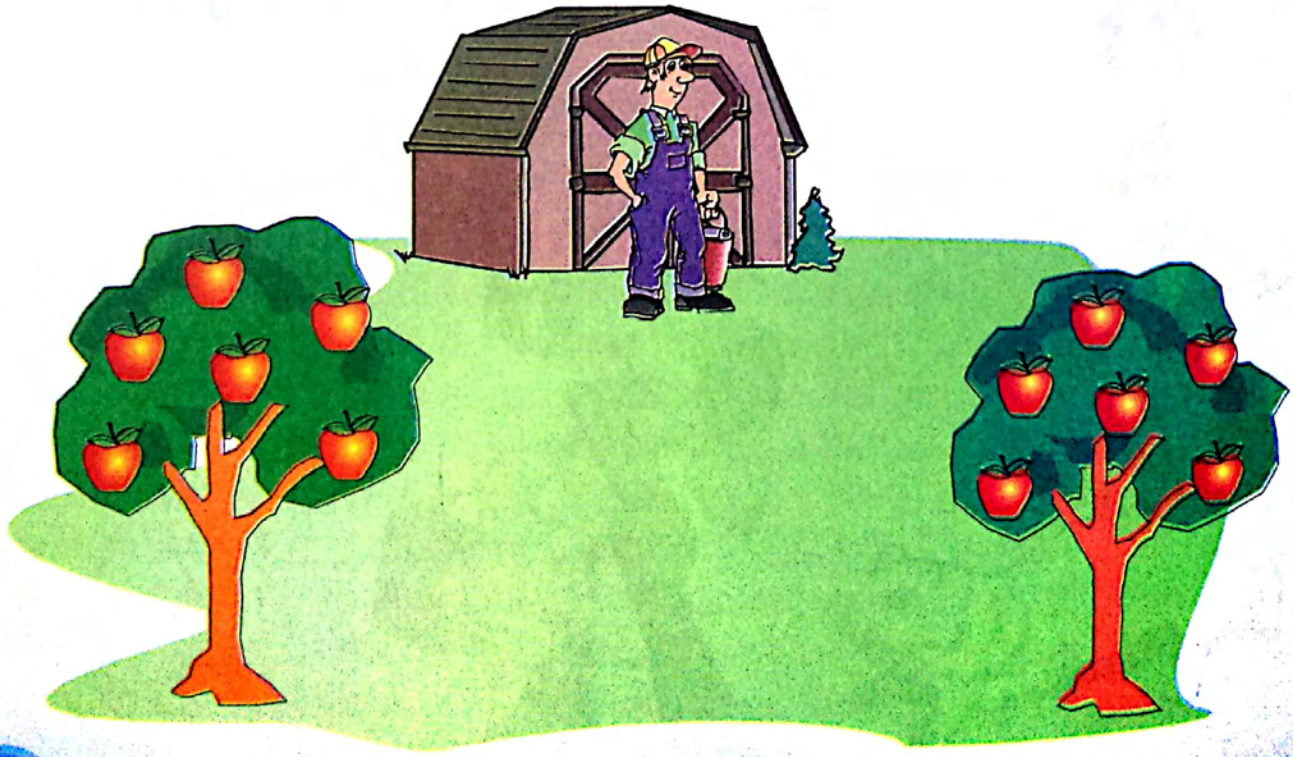

مشروع نماذج // يونس معبدي

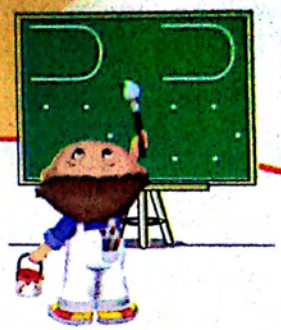

خط

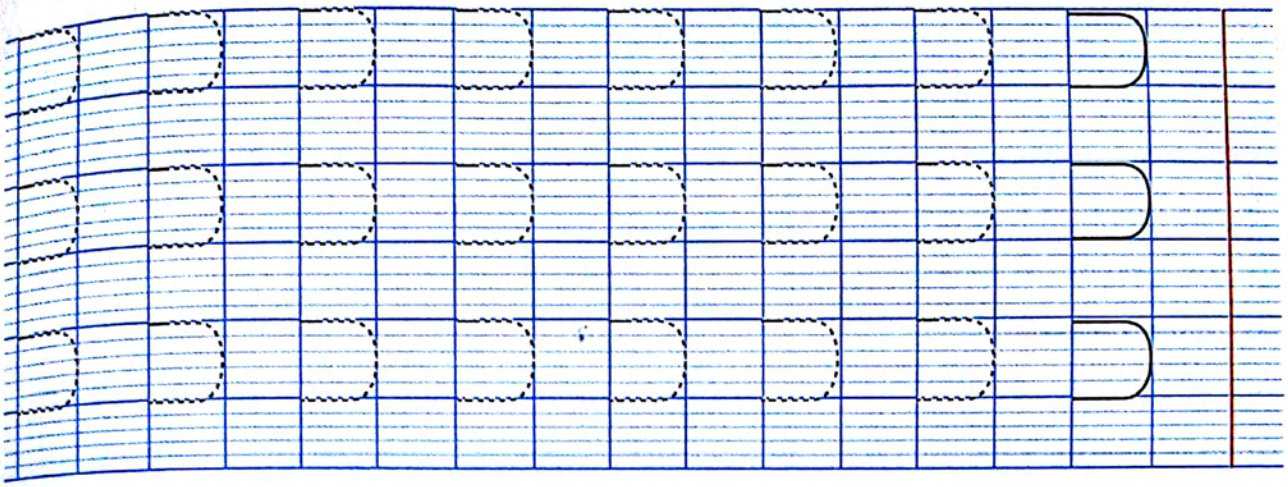

رياضيات

اليمين - اليسار

- لوّن الحيوان الذي يوجد على يمين البنت باللون الأحمر.
- لوّن الحيوان الذي يوجد على يسار البنت باللون الأخضر.

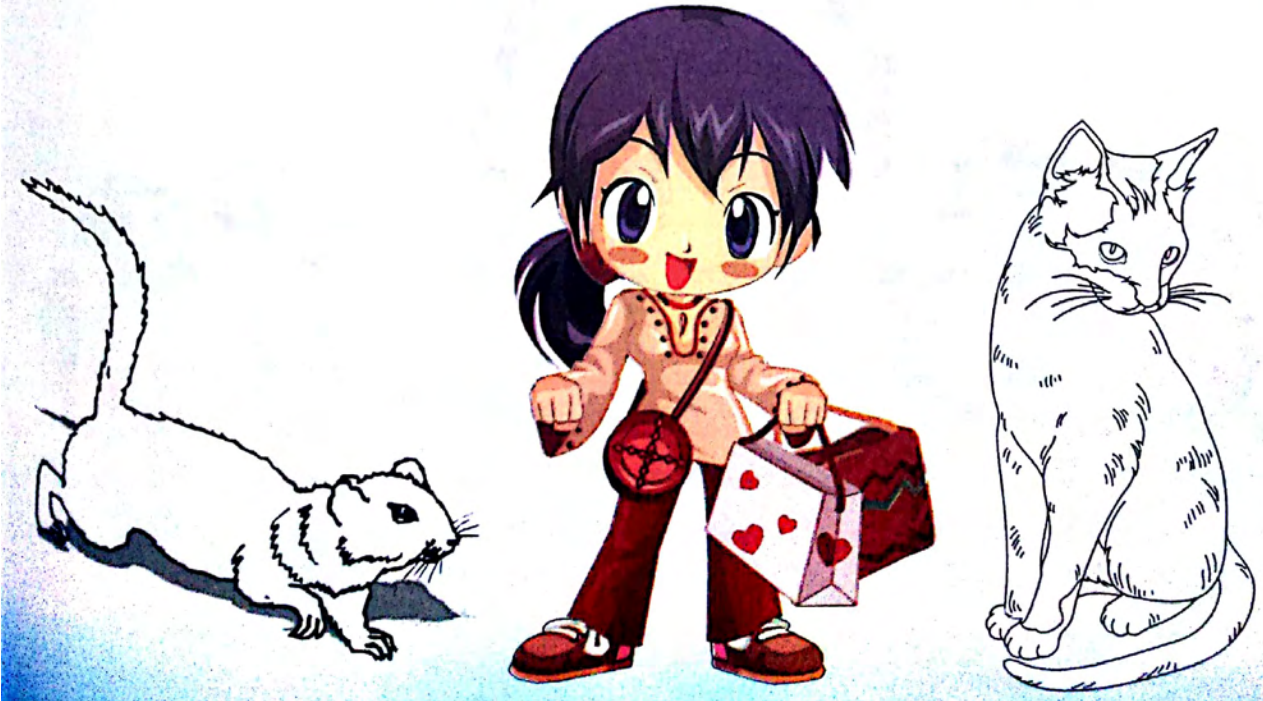

مشروع نماذج//يونس معبدي

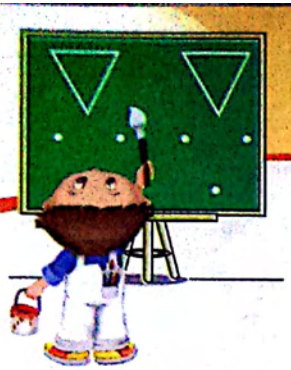

خط

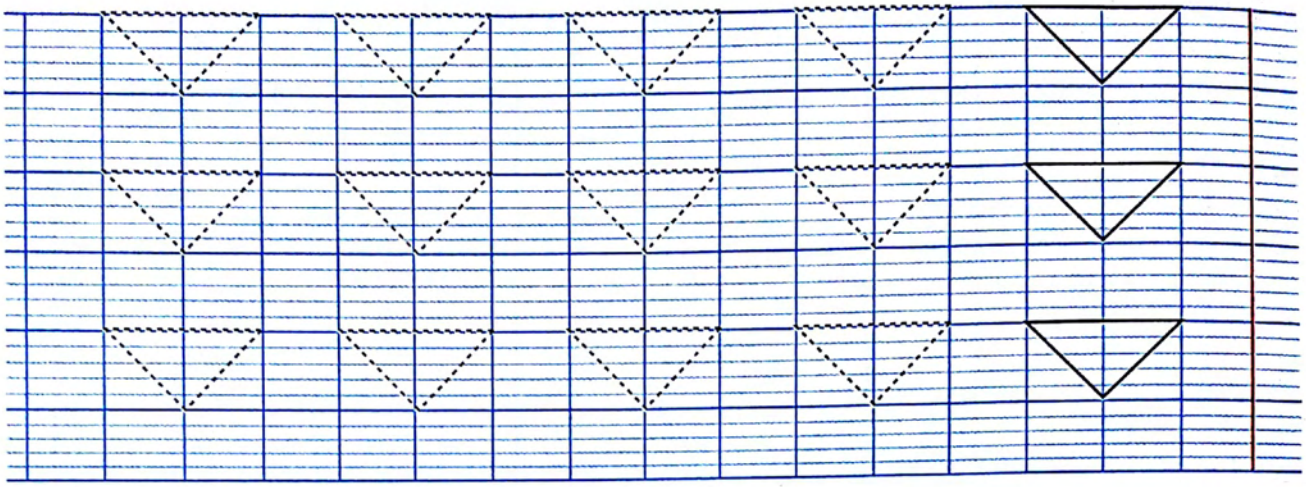

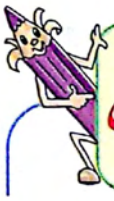

الانطلاق - الوصول

رياضيات

◀ ارسم الطريق الذي يوصل هذه البنت إلى لعبتها.

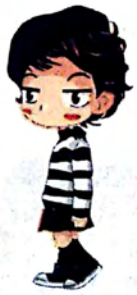

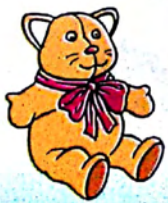

مشروع نماذج // يونس معبدي

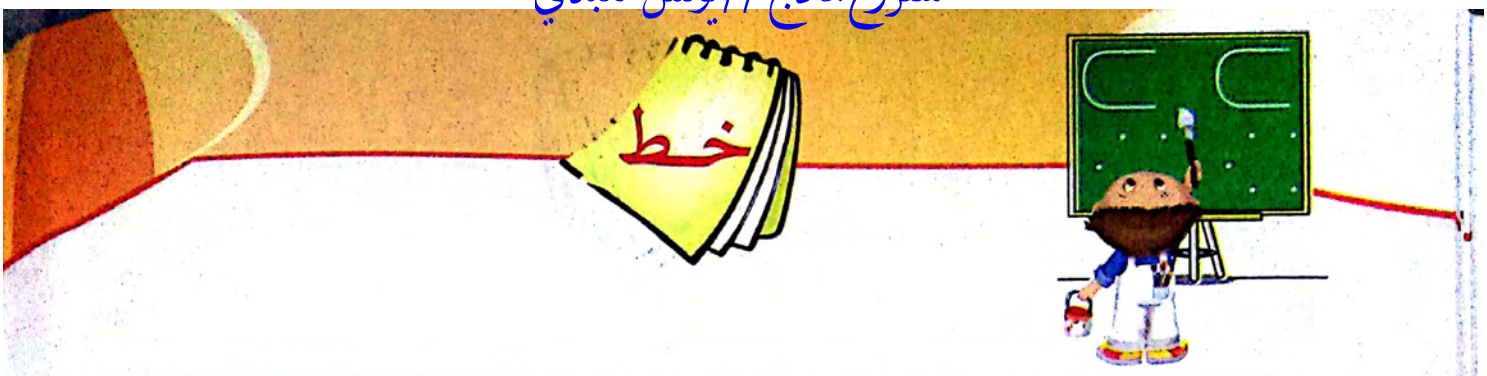

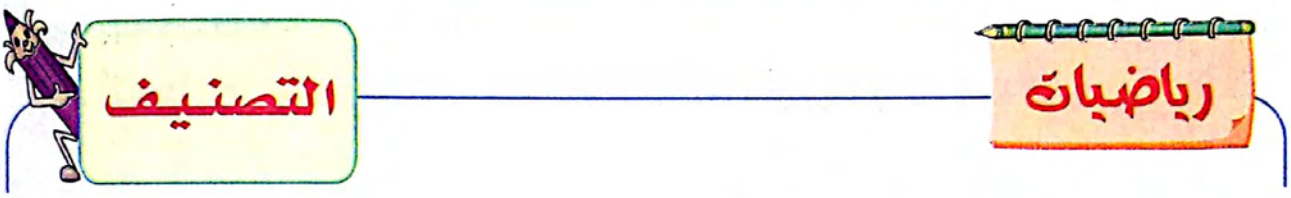

- ضع داخل دائرة مجموعة الحيوانات.
- ضع داخل دائرة مجموعة الفواكه.

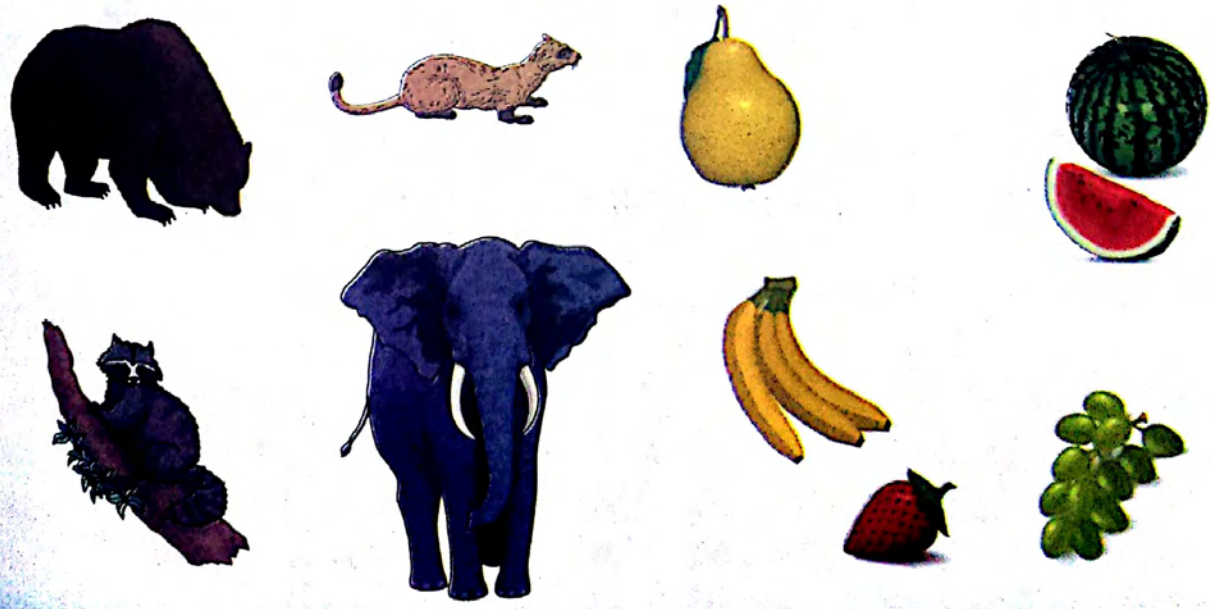

مشروع نماذج // يونس معبدي

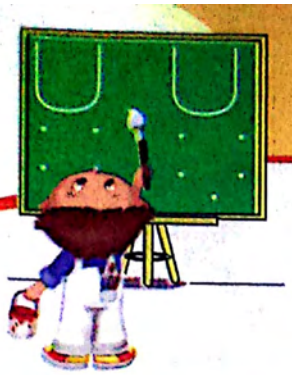

خط

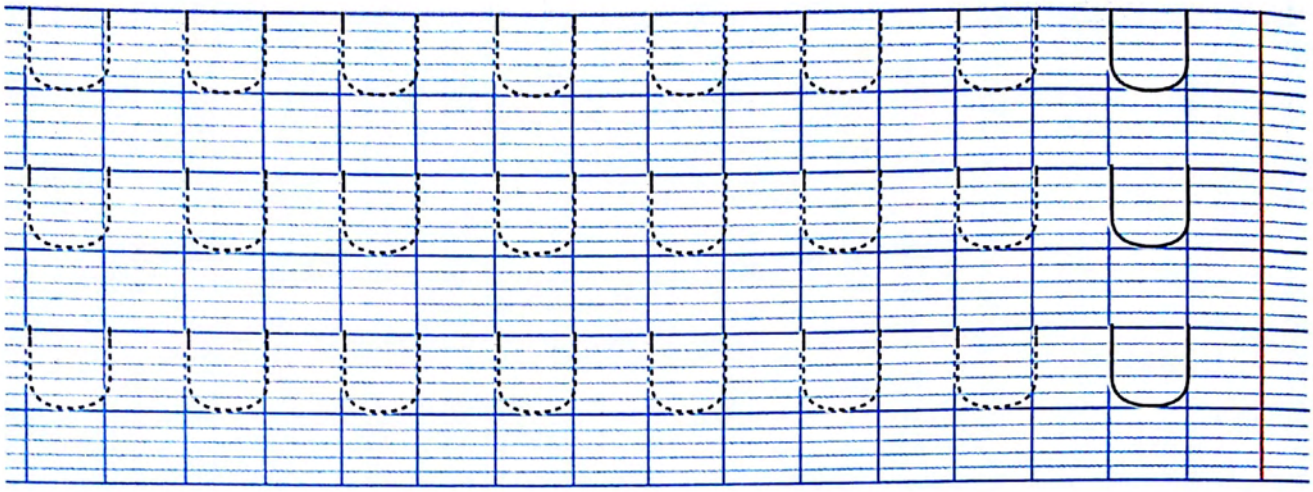

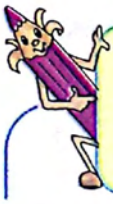

رياضيات

أقل من - أكثر من

- لوّن بطاقة الصورة التي يوجد فيها سيارات أكثر باللون الأحمر.
- لوّن بطاقة الصورة التي يوجد فيها سيارات أقل باللون الأخضر.

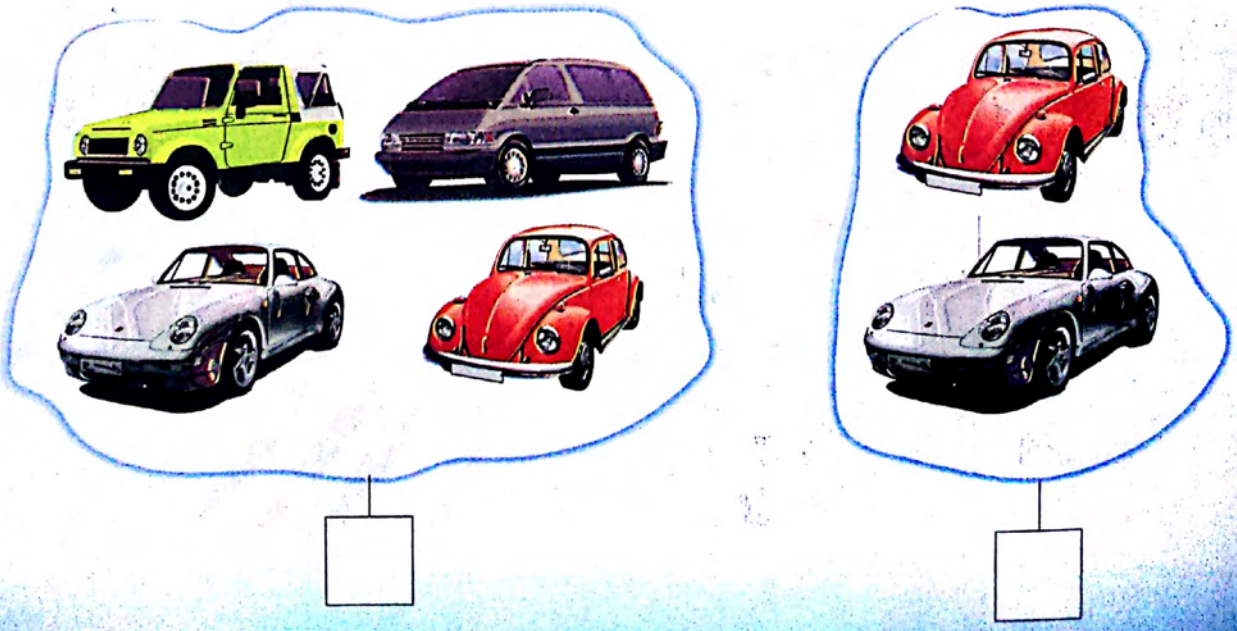

مشروع نماذج // يونس معبدي

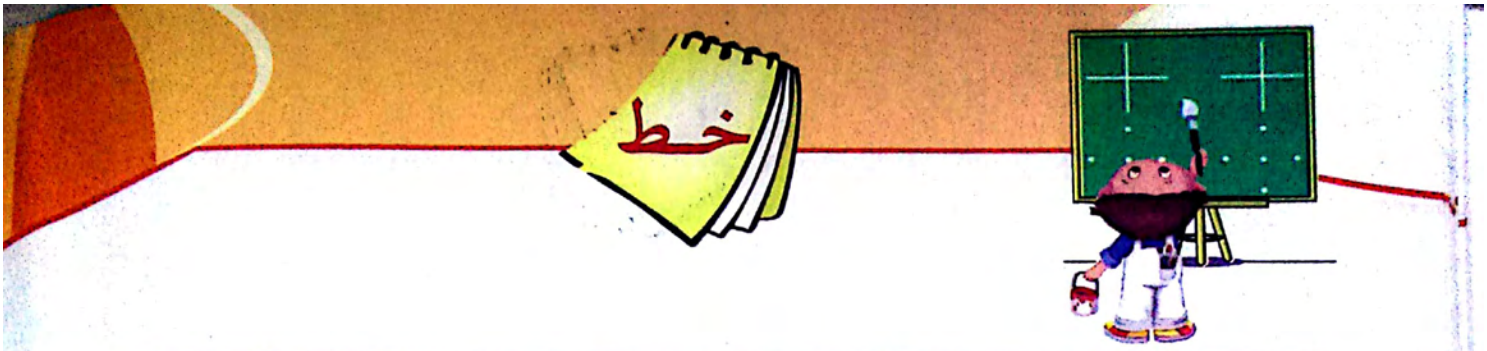

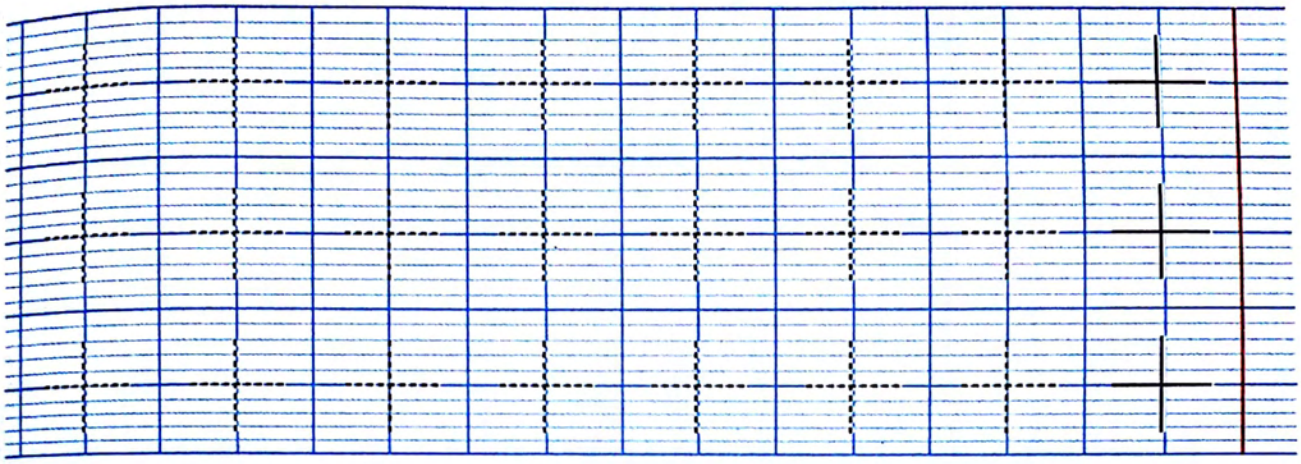

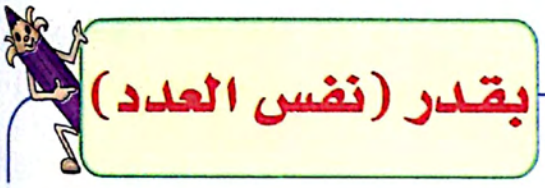

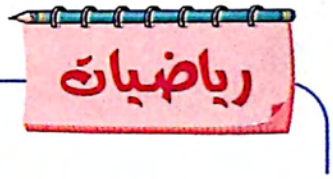

أربط الأرانب بالجزر الذي يساويها.

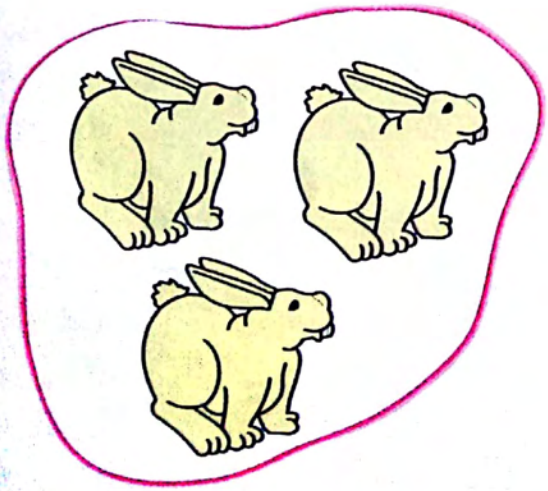

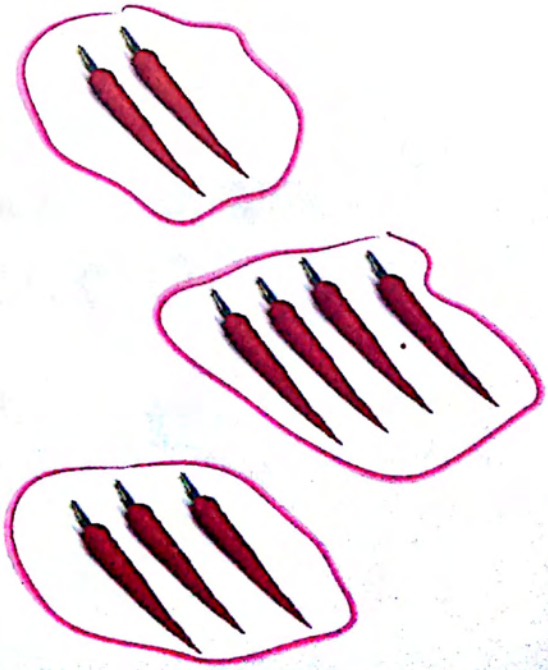

مشروع نماذج // يونس معبدي

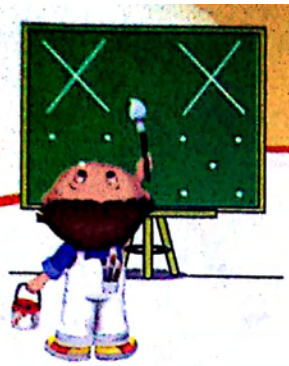

خط

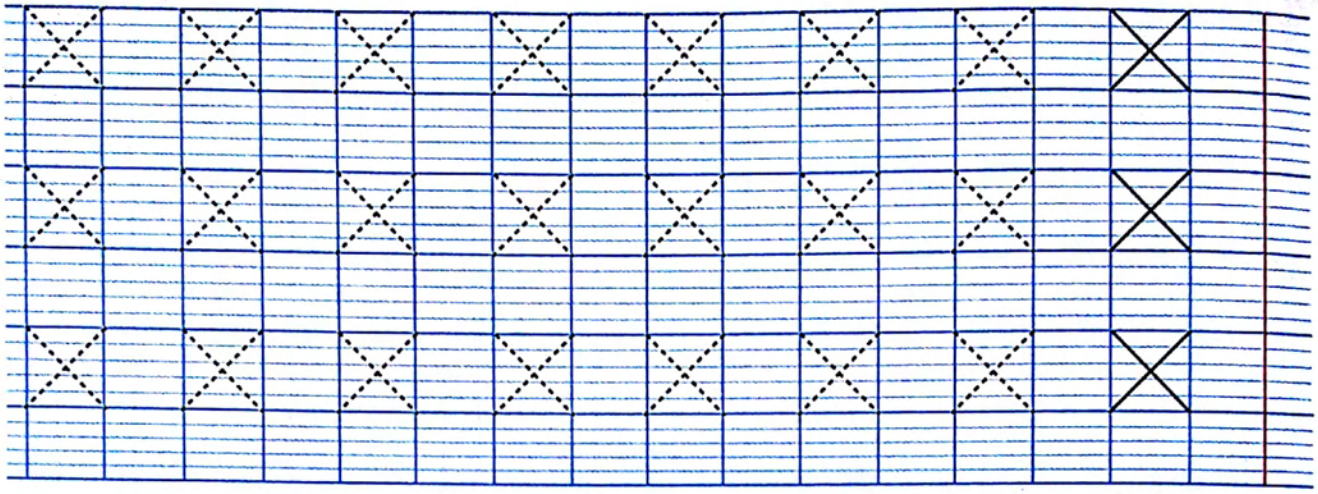

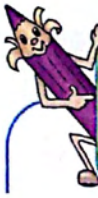

بين

رياضيات

لوّن الفراشة التي بين الزهرتين.

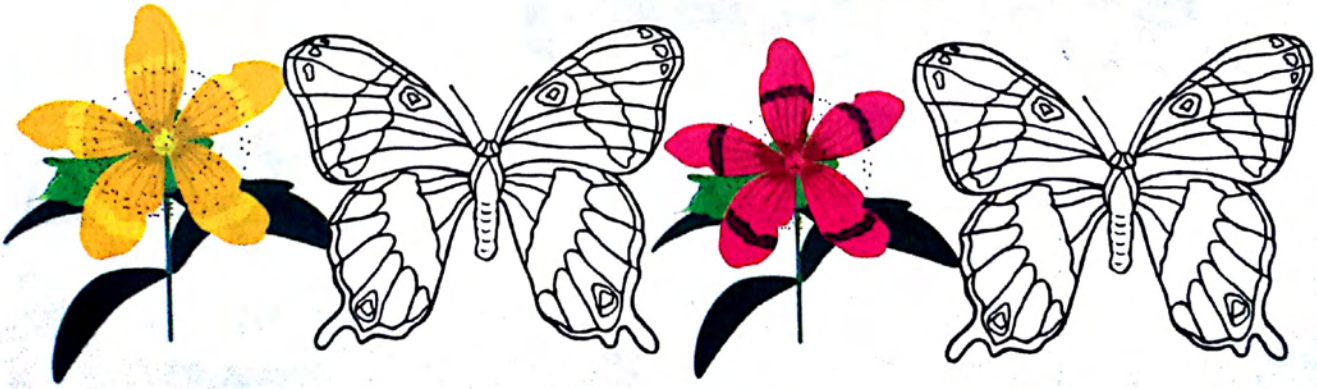

مشروع نماذج // يونس معبدي

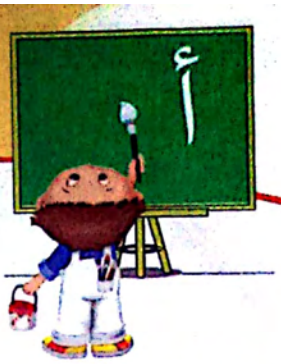

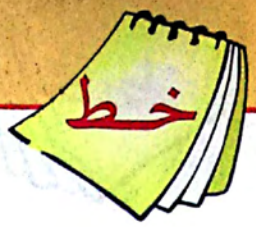

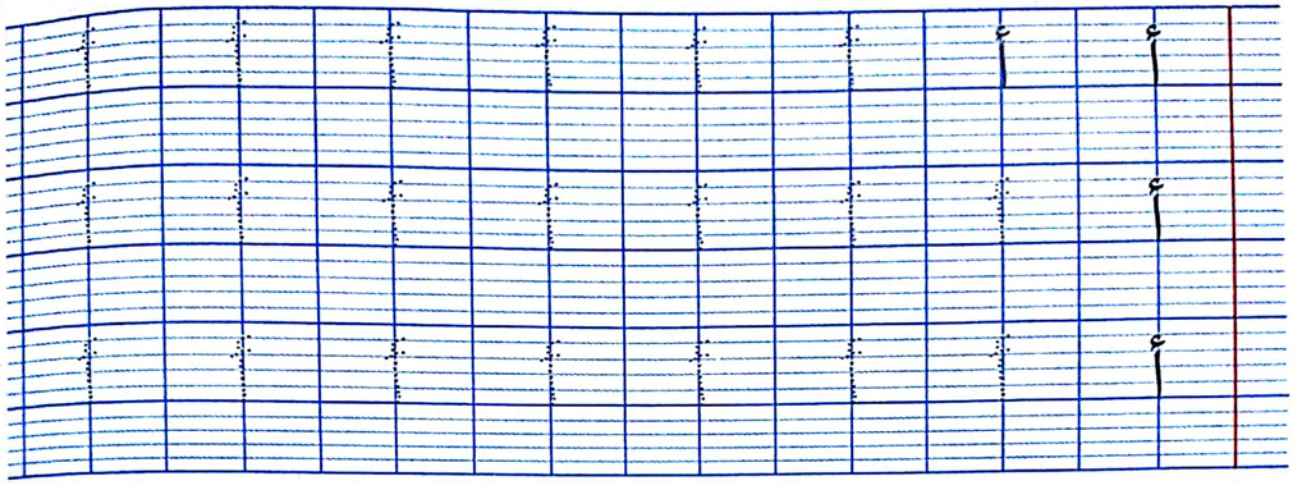

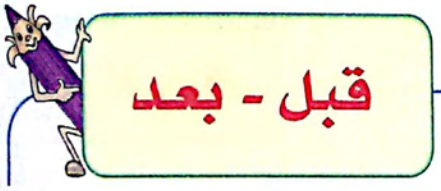

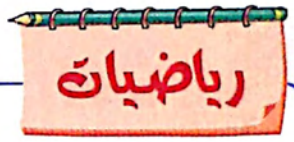

◀ لون السيارة التي تصل الأولى.

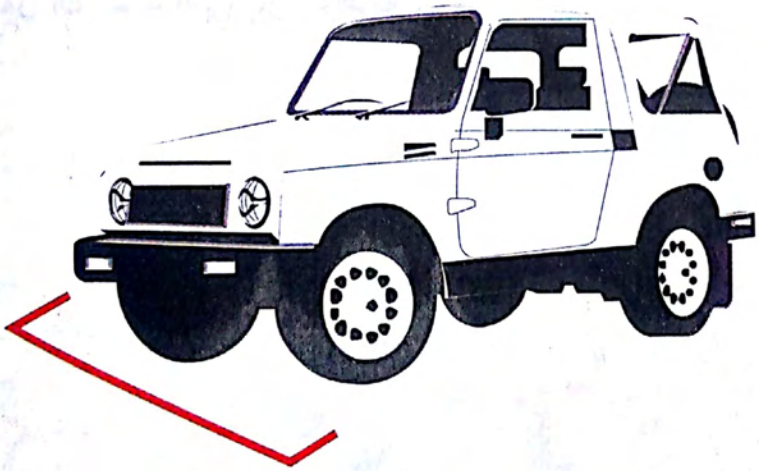

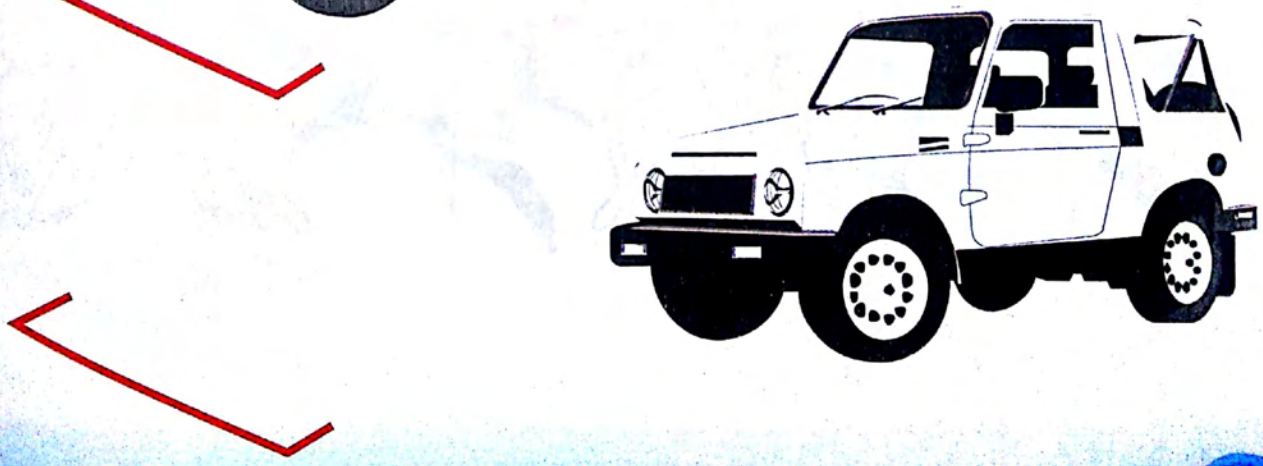

مشروع نماذج // يونس معبدي

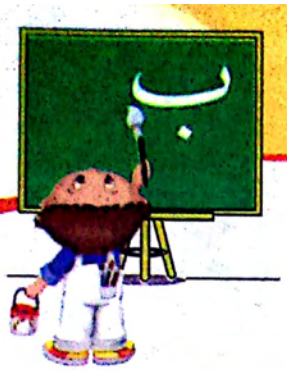

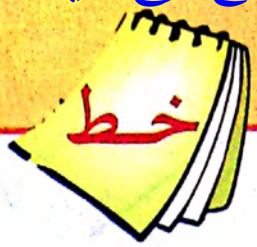

ب

ب

ب

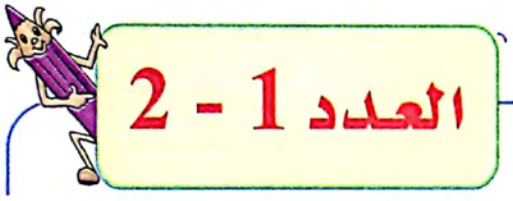

العدد 1 - 2

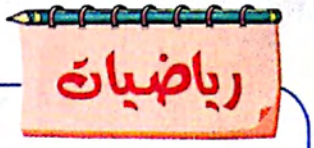

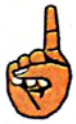

1 1 1 1 1 1 1 1 1 1

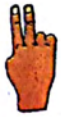

2 2 2 2 2 2 2 2 2 2

◄ أُكْتُبْ العدد المناسب في كل بطاقة.

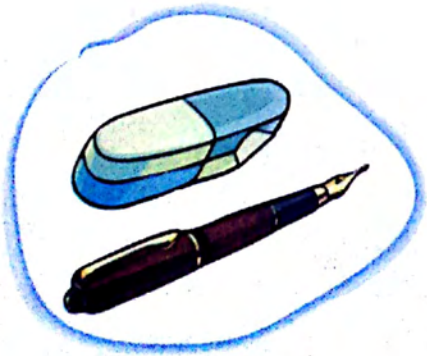

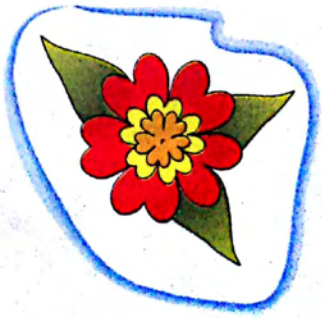

مشروع نماذج // يونس معبدي

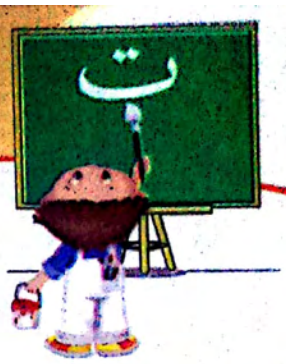

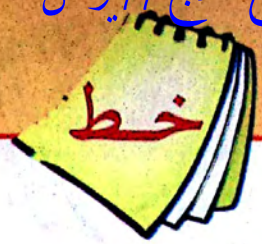

ت

ت

ت

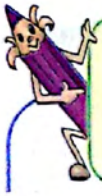

العدد 3 - 4

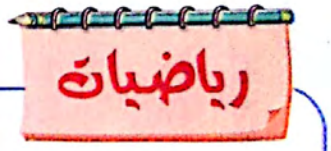

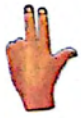

3 3 3 3 3 3 3 3 3

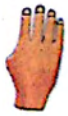

4 4 4 4 4 4 4 4 4

◀ أُكْتُبْ العدد المناسب في كل بطاقة.

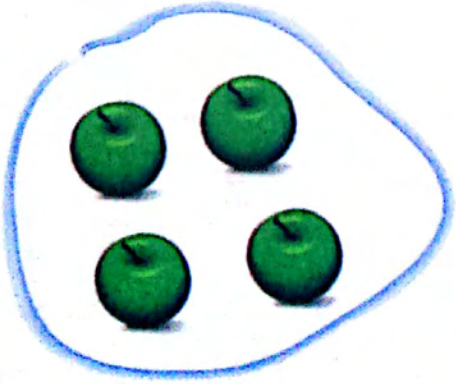

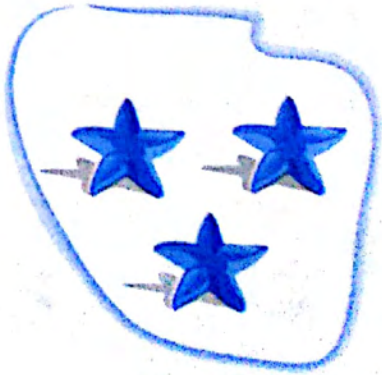

مشروع نماذج // يونس معبدي

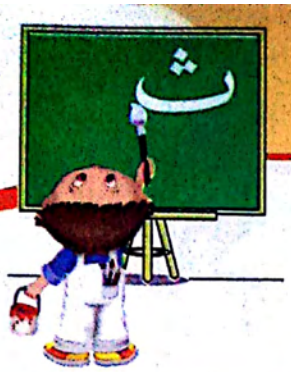

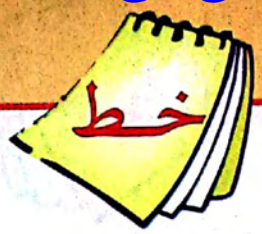

ث ث ث

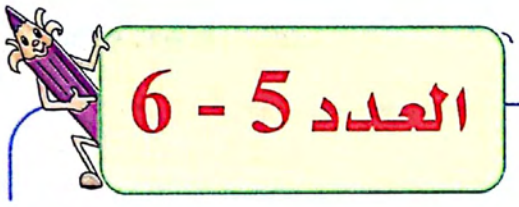

العدد 5 - 6

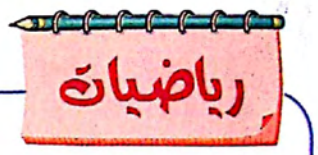

5 5 5 5 5 5 5 5 5

6 6 6 6 6 6 6 6 6

أُكْتُبْ العدد المناسب على البطاقة.

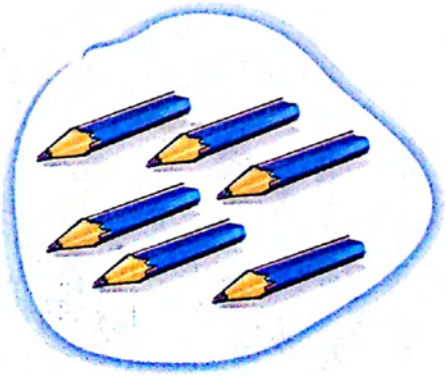

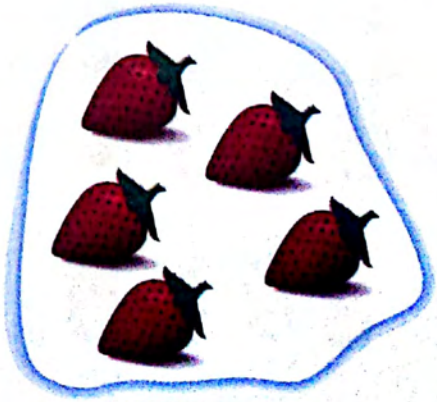

مشروع نماذج // يونس معبدي

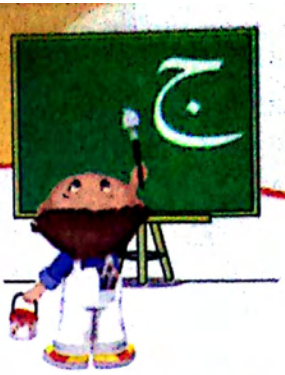

خط

ج ج ج ج ج ج ج ج

ج ج ج ج ج ج ج ج

ج ج ج ج ج ج ج ج

رياضيات

العدد 7 - 8

7 7 7 7 7 7 7 7 7

8 8 8 8 8 8 8 8 8

أكتب العدد المناسب على كل بطاقة.

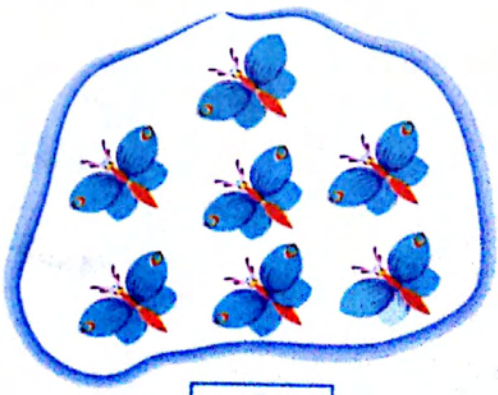

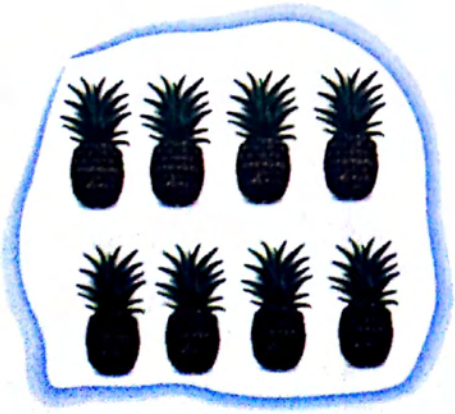

مشروع نماذج // يونس معبدي

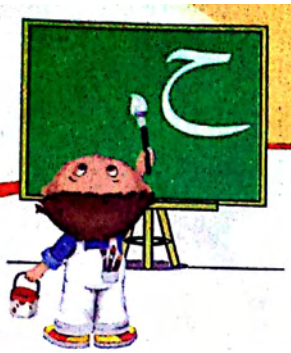

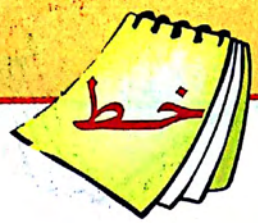

ح ح ح

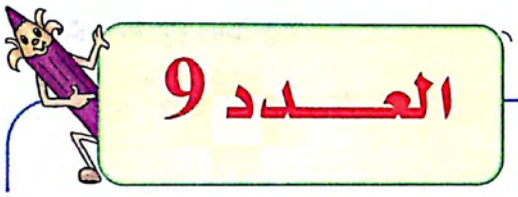

رياضيات

العـــدد 9

9

أُكْتُبْ العدد المناسب على البطاقة.

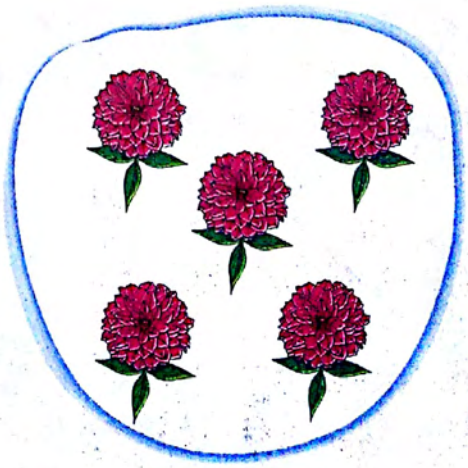

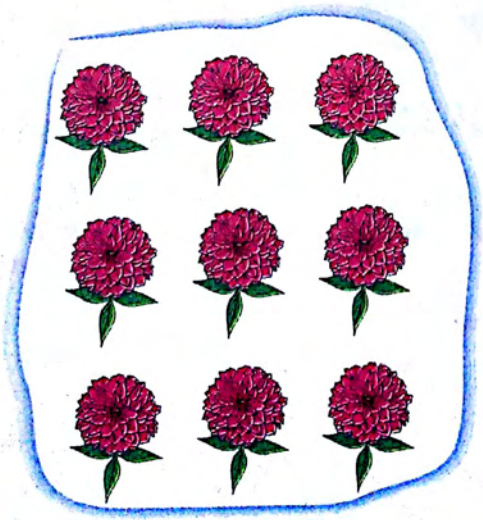

مشروع نماذج // يونس معبدي

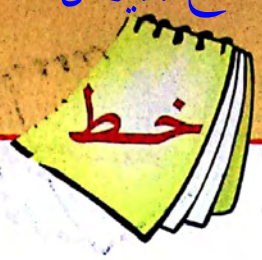

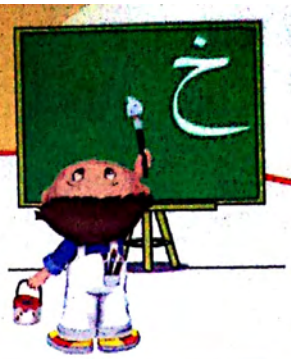

خ خ خ

رياضيات

الأعداد 7 - 8 - 9

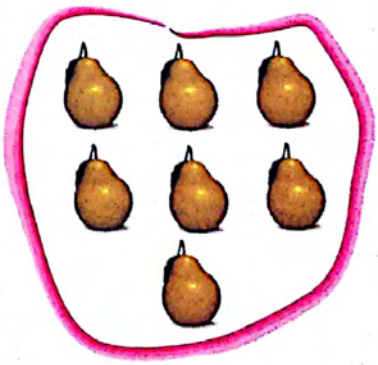

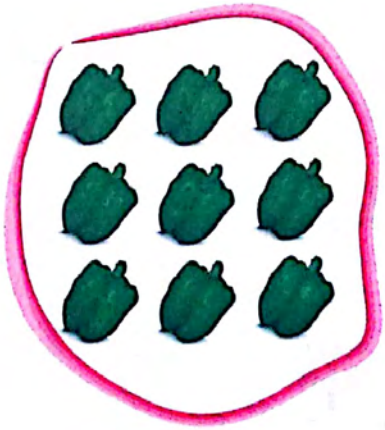

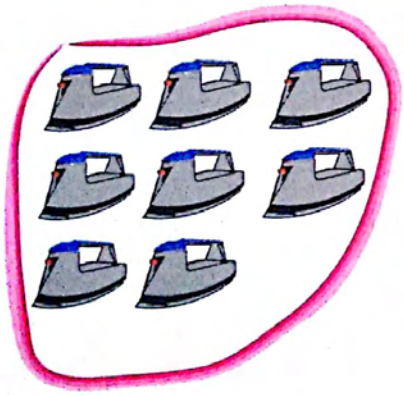

أُربط مجموعة الأشياء بالعدد الذي يناسبها.

9 8 7

مشروع نماذج //يونس معبدي

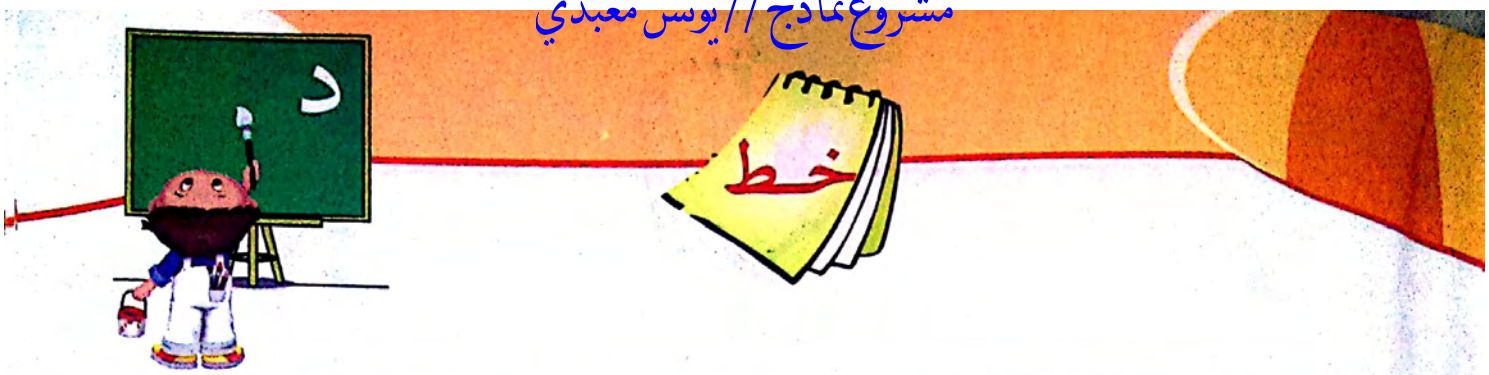

د د د

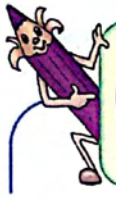

رياضيات

التجميع (4)، (4)

اجمع الطيور أربعة أربعة داخل خط مغلق.

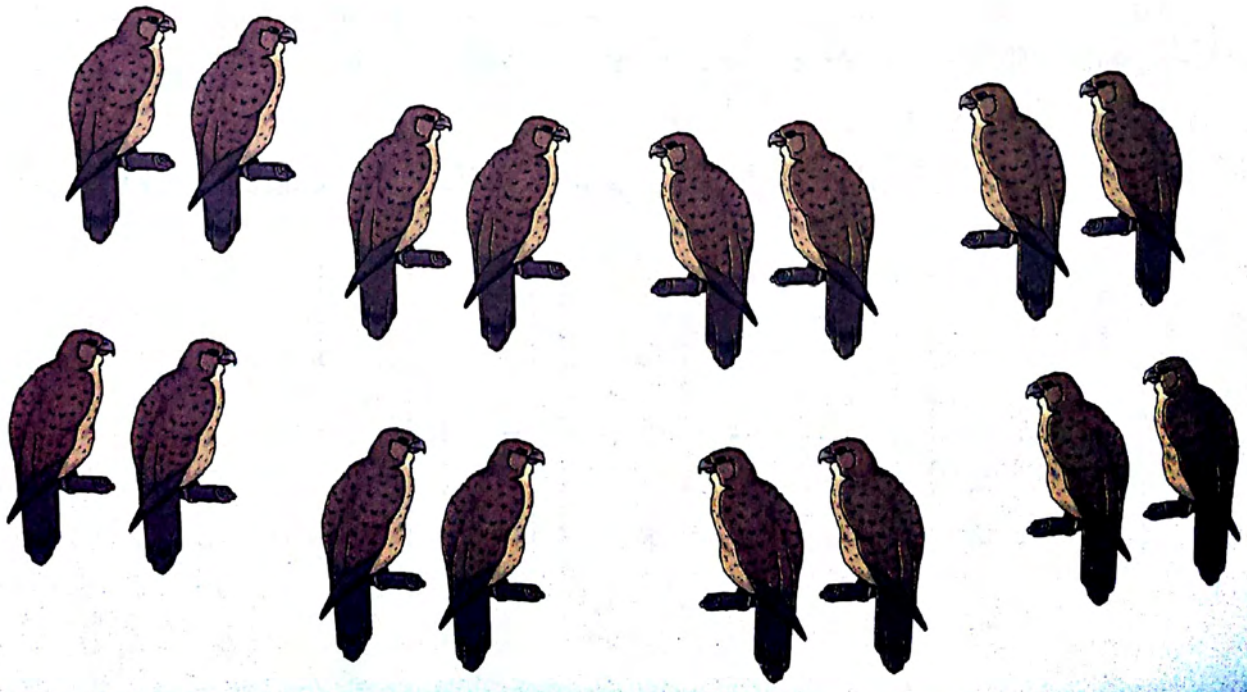

مشروع نماذج // يونس معبدي

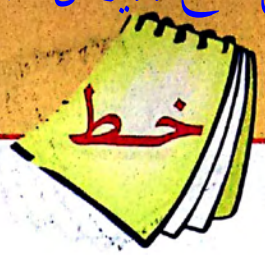

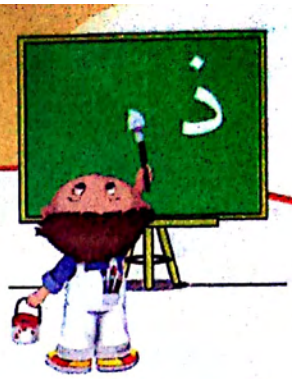

ذ

ذ

ذ

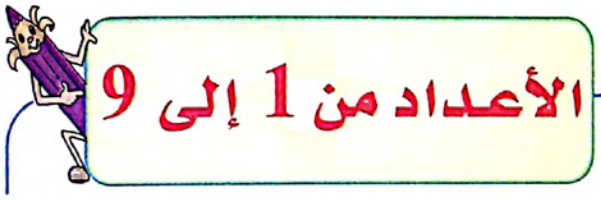

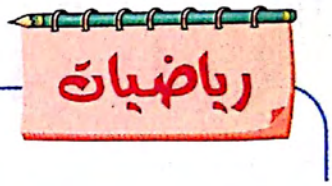

أكمل

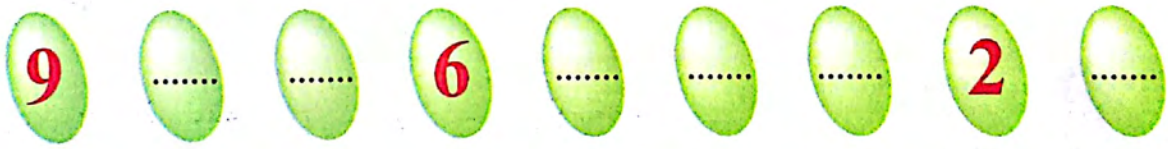

أكتب العدد المناسب على البطاقات حسب المستطيلات الملونة.

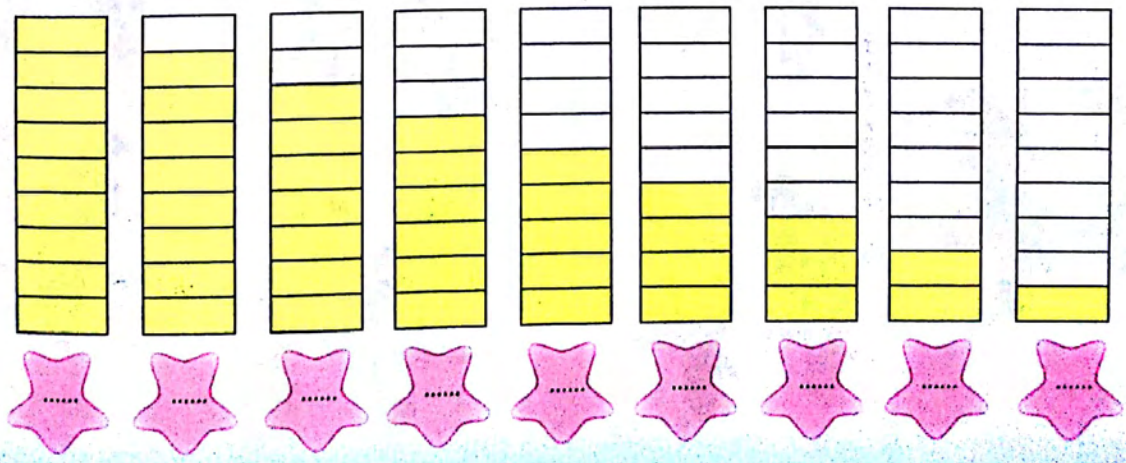

مشروع نماذج // يونس معبدي

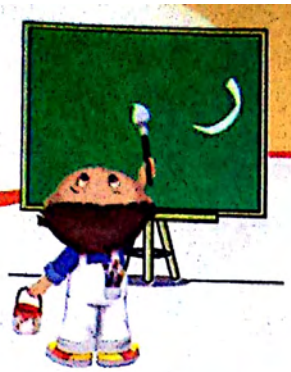

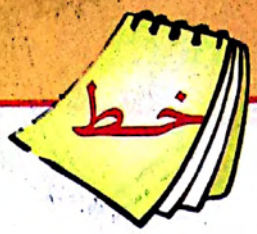

ر ... ...

ر ... ...

ر ... ...

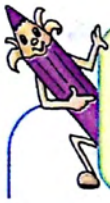

الصفر

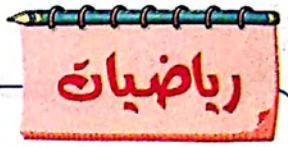

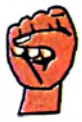

0 ... ...

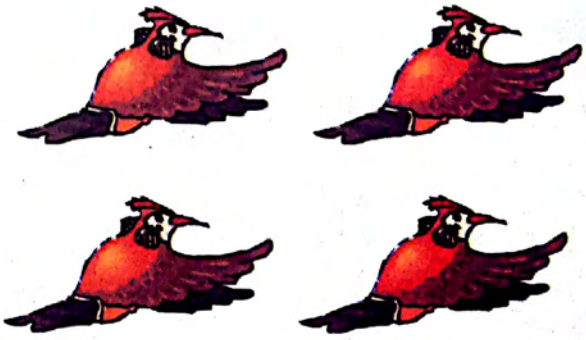

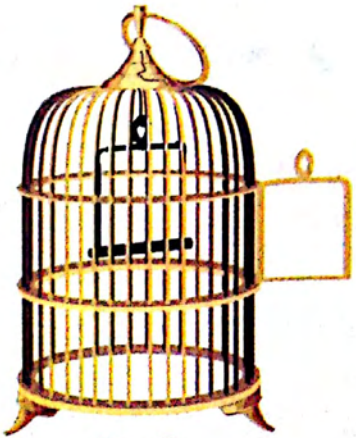

أكتب على البطاقة عدد الطيور التي طارت.

هل بقيت طيور في القفص؟ أكتب العدد المناسب.

....

مشروع نماذج // يونس معبدي

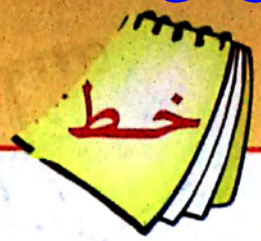

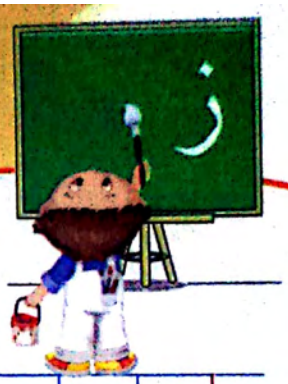

ز ز ز ز ز ز ز ز ز ز

ز ز ز ز ز ز ز ز ز ز

ز ز ز ز ز ز ز ز ز ز

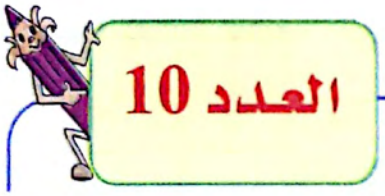

العدد 10

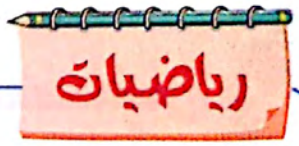

10 10 10 10 10 10 10 10

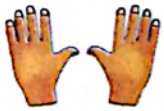

أحسب عدد أصابع اليد اليمنى ثمّ أحسب عدد أصابع اليد اليسرى.

كم وجدت من أصبع في اليدين؟

اكتب عدد كل الأصابع على البطاقة.

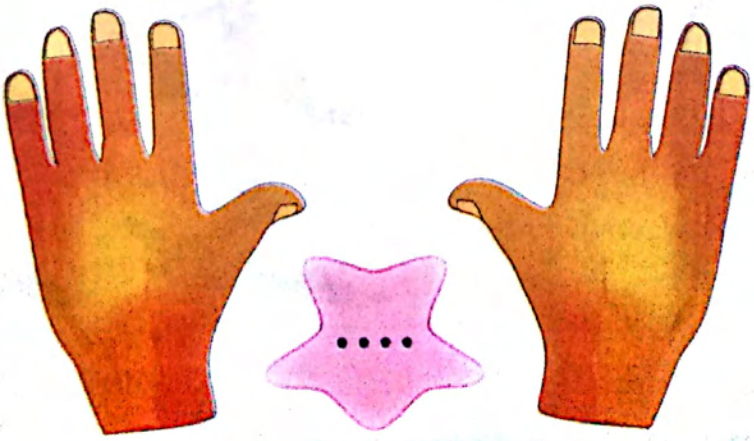

مشروع نماذج // يونس معبدي

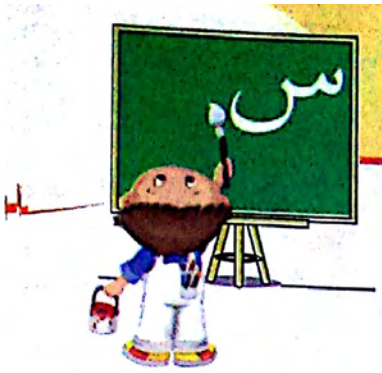

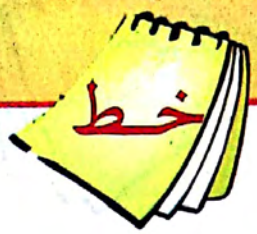

س

س

س

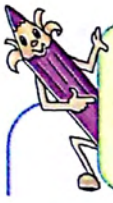

التجميع حسب الشكل

رياضيات

◀ كوّن مجموعة الأزهار التي لها نفس الشكل.

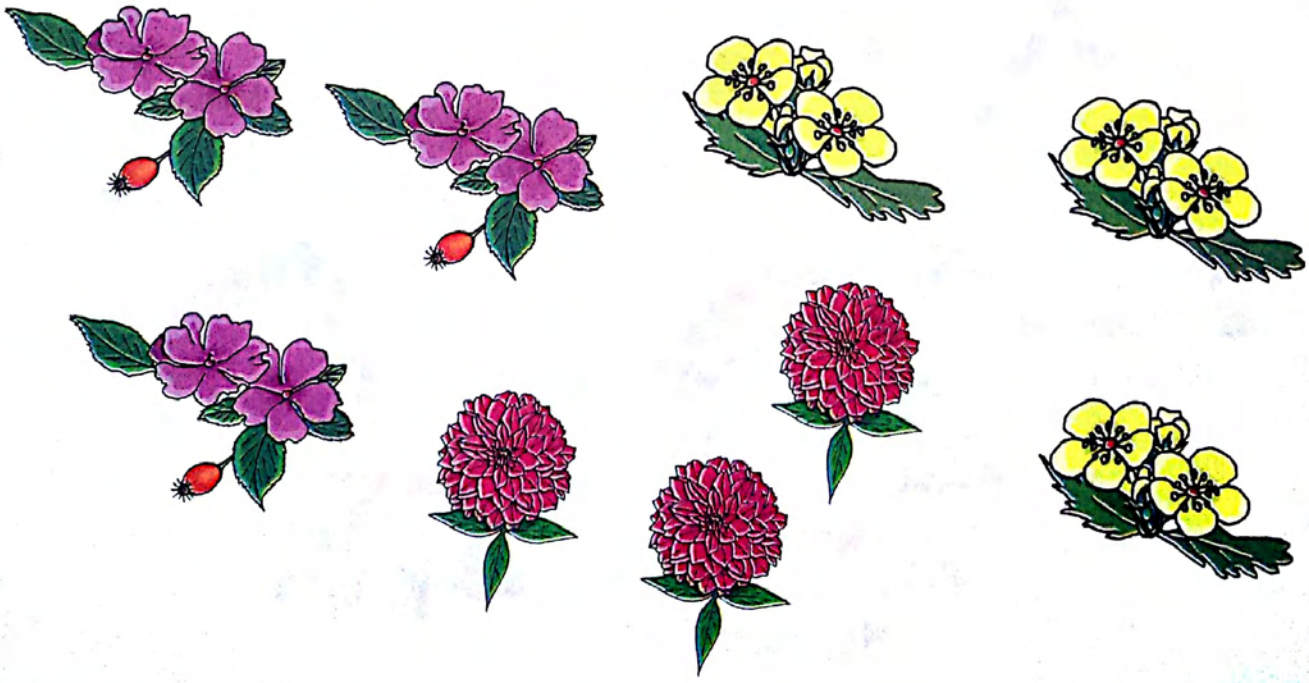

مشروع نماذج // يونس معبدي

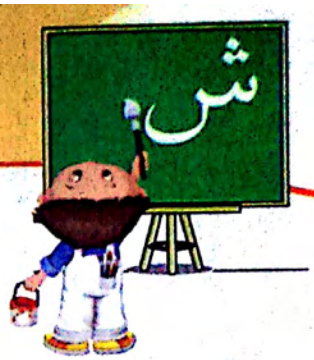

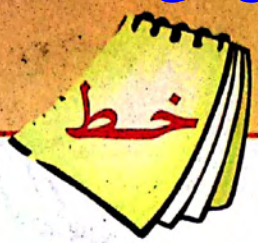

ش ش ش ش ش ش ش ش

ش ش ش ش ش ش ش ش

ش ش ش ش ش ش ش ش

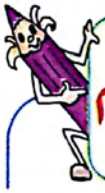

رياضيات

التجميع حسب الحجم

- حوّط على المنازل الكبيرة باللون الأحمر.
- حوّط على المنازل الصغيرة باللون الأخضر.

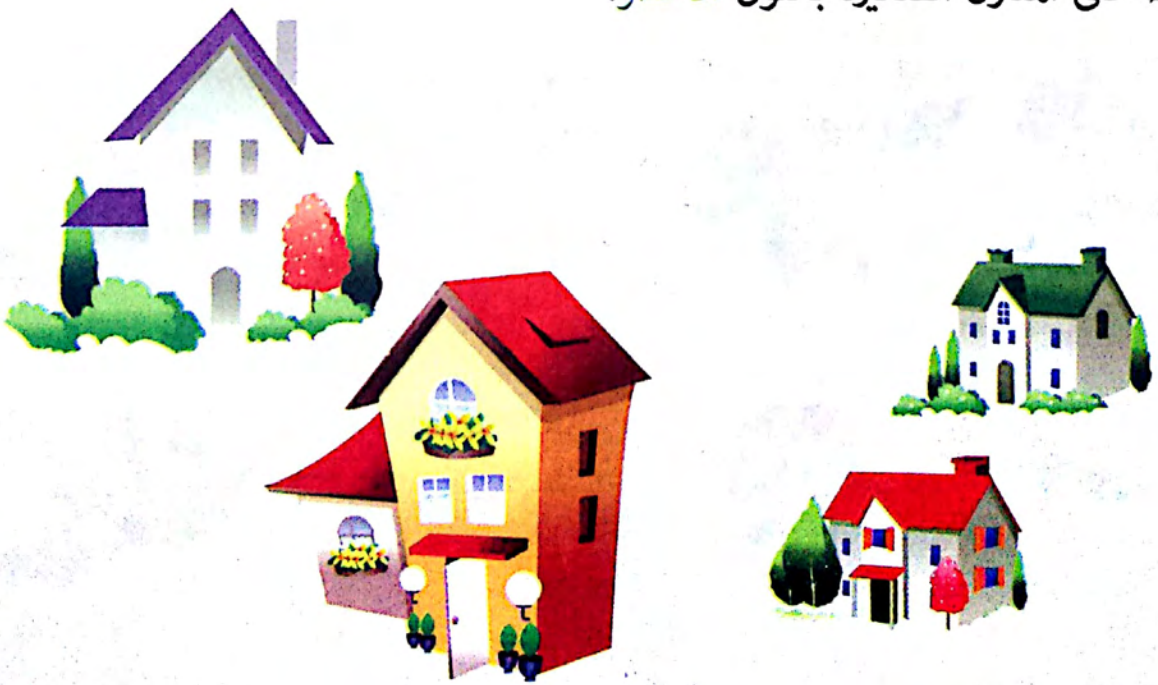

مشروع نماذج // يونس معبدي

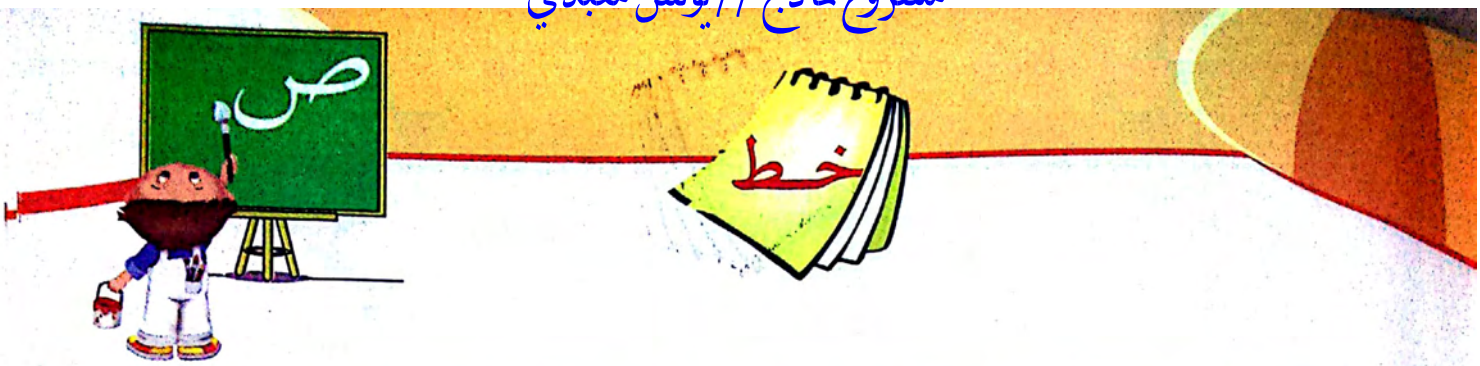

ص

ص

ص

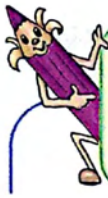

رياضيات

التجميع حسب اللّون

ضع حيّزا على مجموعة الصور التي لها نفس اللون.

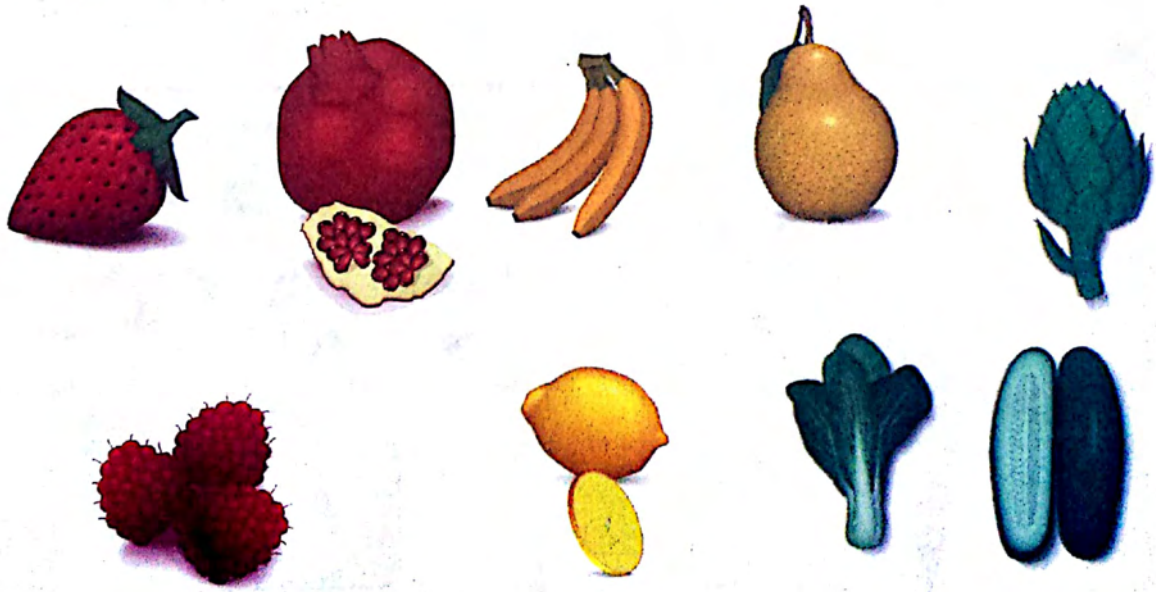

مشروع نماذج // يونس معبدي

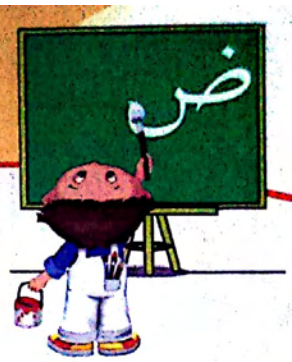

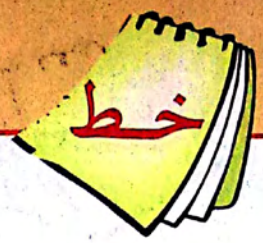

ض

ض

ض

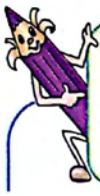

التجميع حسب الرمز

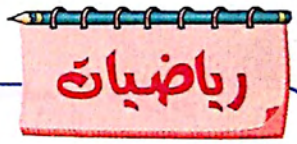

- لوّن بطاقة رموز الصيدلة باللون الأحمر.
- لوّن بطاقة رموز الإسعاف باللون الأزرق.

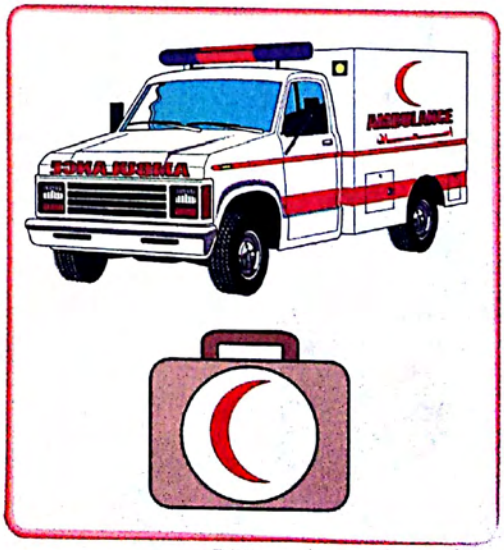

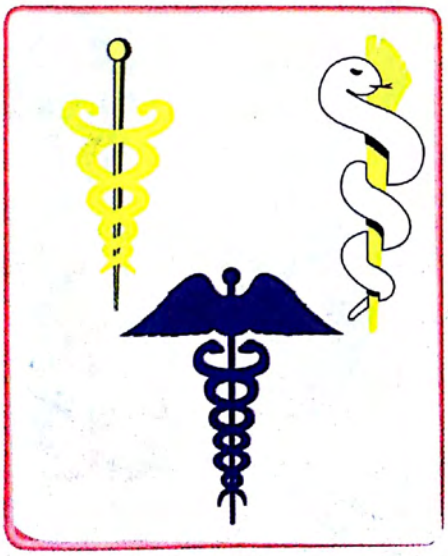

مشروع نماذج // يونس معبدي

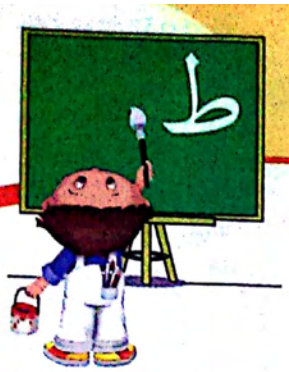

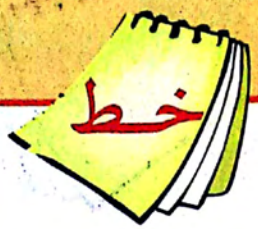

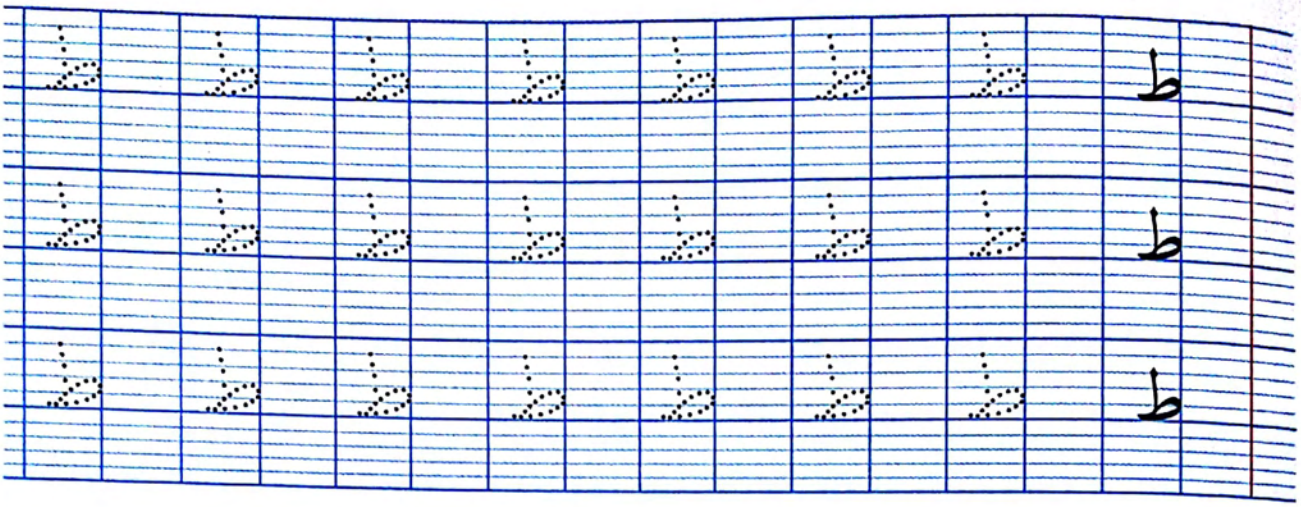

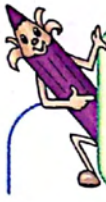

الصباح - المساء

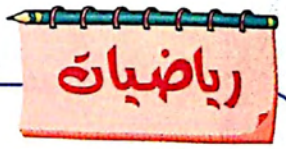

لوّن بطاقة الصباح باللون الأصفر ، وبطاقة المساء باللون الأحمر.

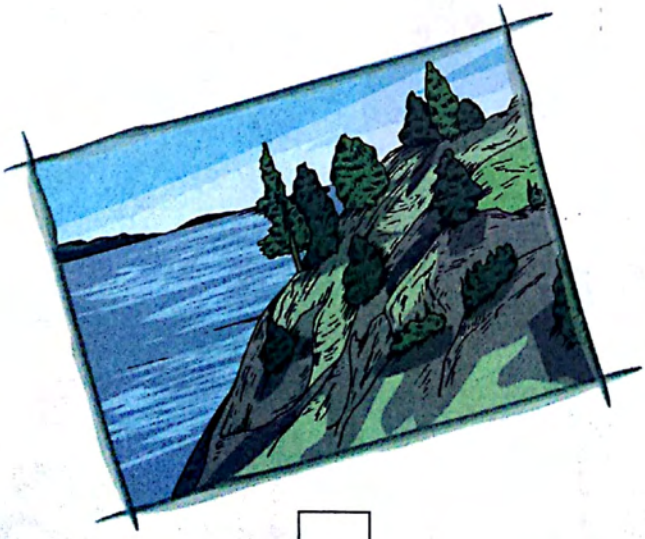

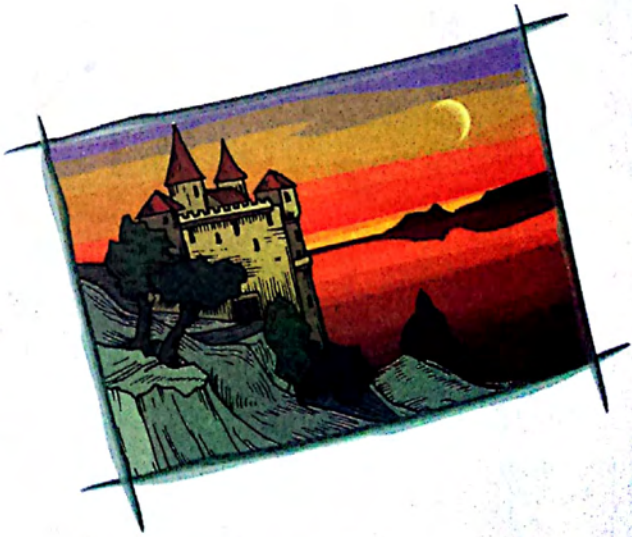

مشروع نماذج // يونس معبدي

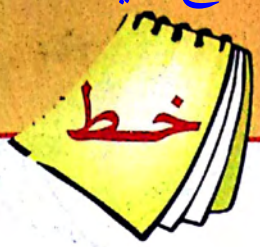

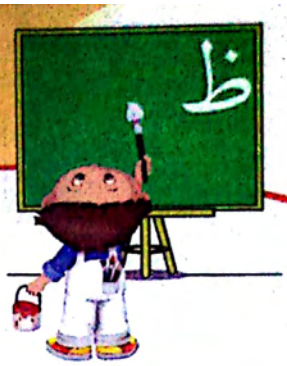

ظ ظ ظ

ظ ظ ظ

ظ ظ ظ

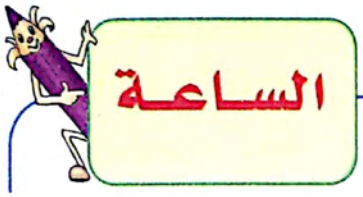

رياضيات

الساعة

حوّط على مجموعة الساعات.

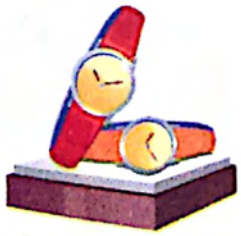

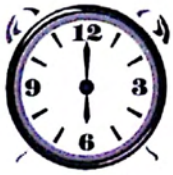

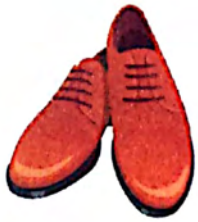

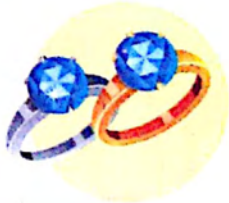

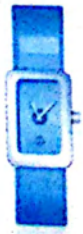

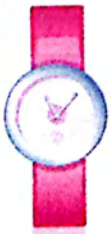

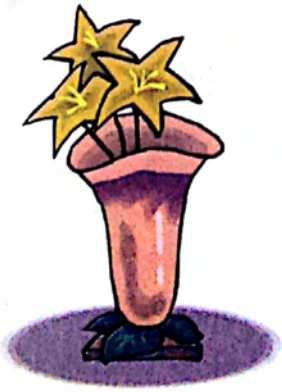

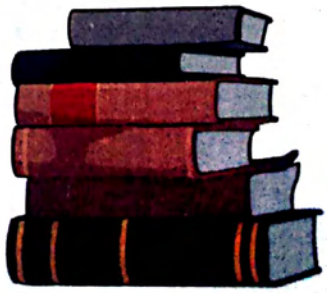

مشروع نماذج // يونس معبدي

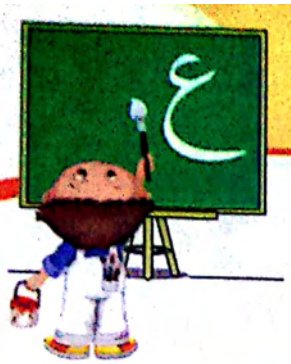

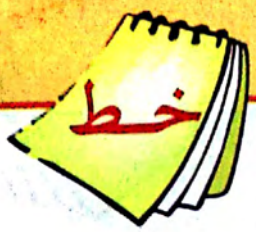

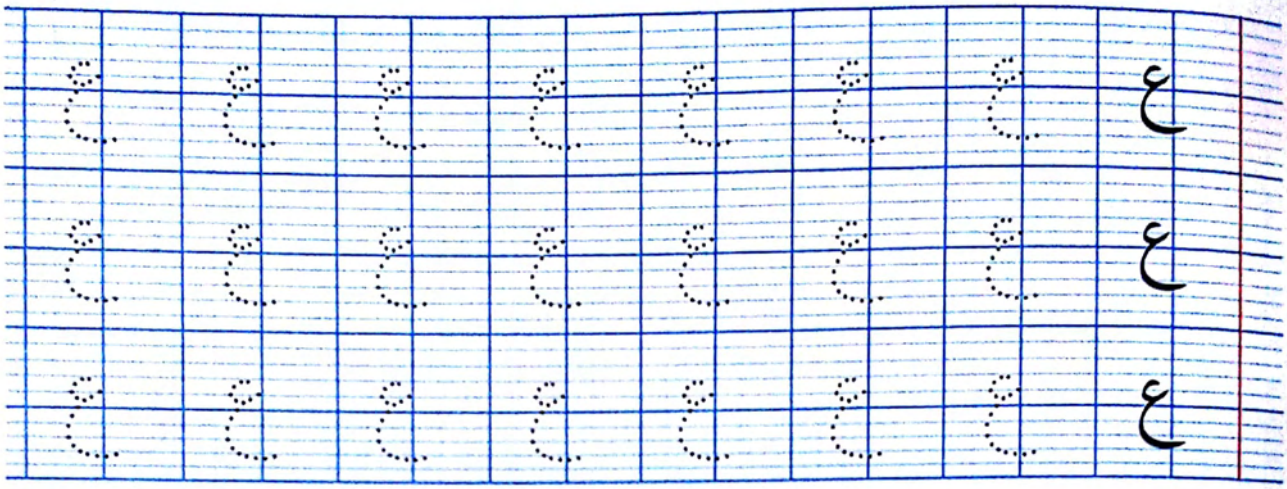

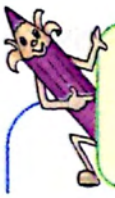

أيام الأسبوع

رياضيات

- لوّن بطاقة يومي السبت والأحد بالأحمر.
- لوّن بطاقة يومي الاثنين والثلاثاء بالأصفر.
- لوّن بطاقة يومي الأربعاء والخميس بالأزرق.
- لوّن بطاقة يوم الجمعة بالأخضر.

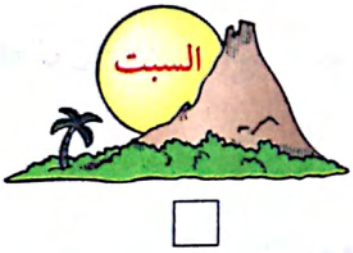

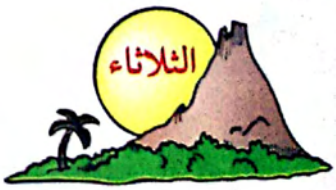

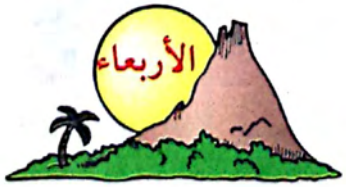

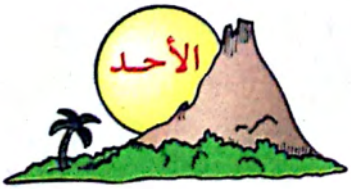

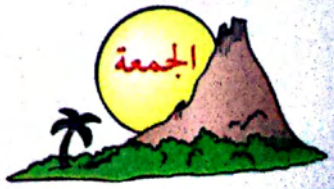

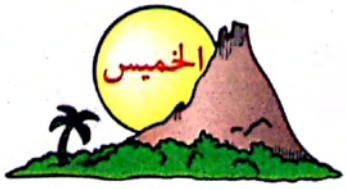

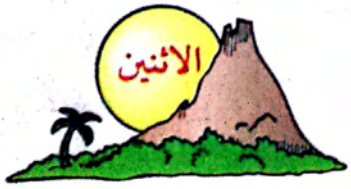

مشروع نماذج // يونس معبدي

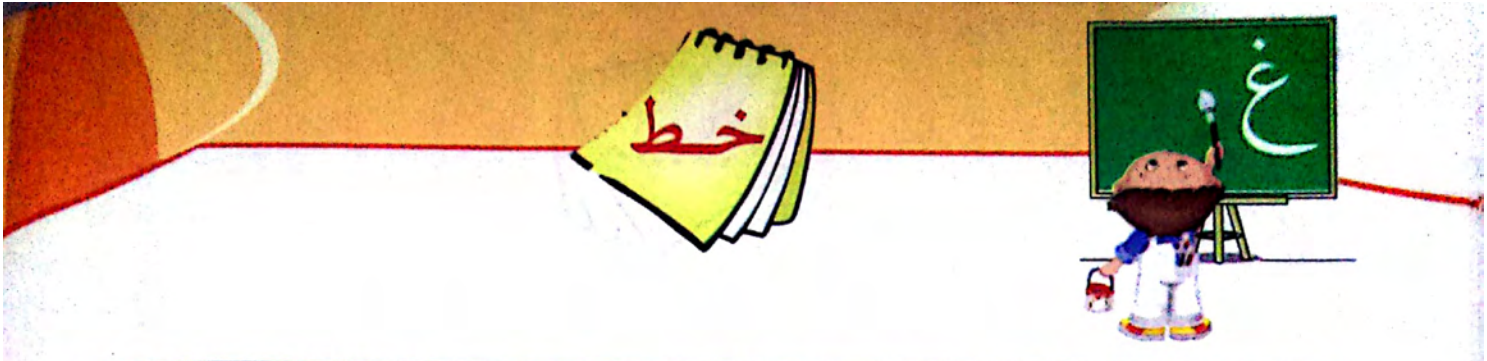

غ غ غ

رياضيات

الليل - النهار

- لون بطاقة النهار باللون الأحمر.
- لون بطاقة الليل باللون الأزرق.

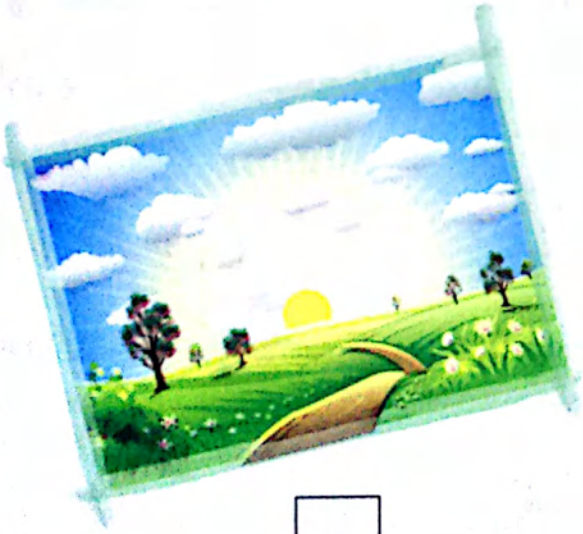

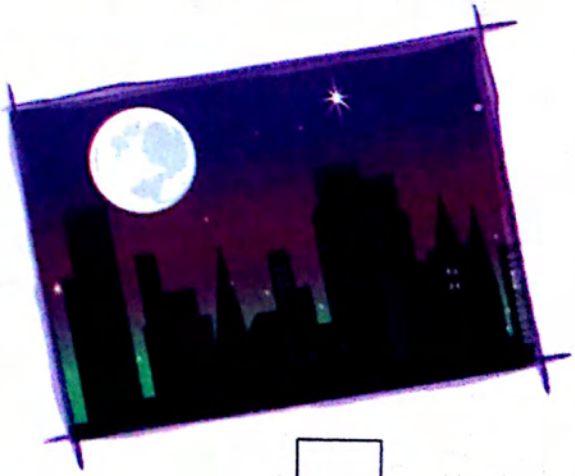

مشروع نماذج // يونس معبدي

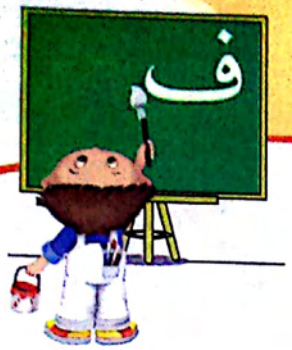

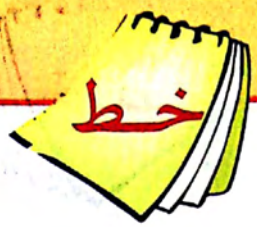

ف

ف

ف

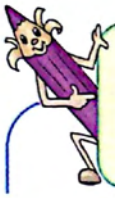

الشهر

رياضيات

حوّط حول الشهر الذي ولدت فيه.

جانفي

فيفري

مارس

أفريل

ماي

جوان

جويلية

أوت

سبتمبر

أكتوبر

نوفمبر

ديسمبر

مشروع نماذج // يونس معبدي

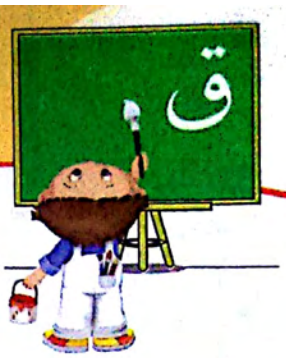

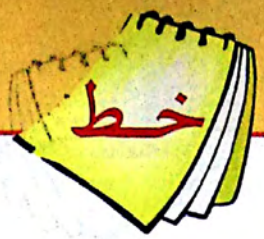

ق

ق

ق

رياضيات

الفصول

- لوّن بطاقة فصل الربيع بالأحمر.
- لوّن بطاقة فصل الصيف بالأزرق.
- لوّن بطاقة فصل الخريف بالأخضر.
- لوّن بطاقة فصل الشتاء بالبني.

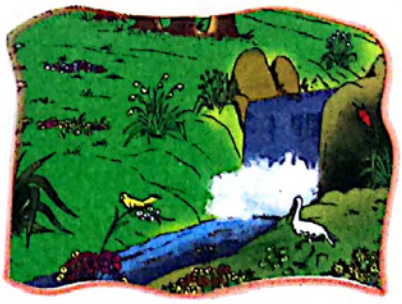

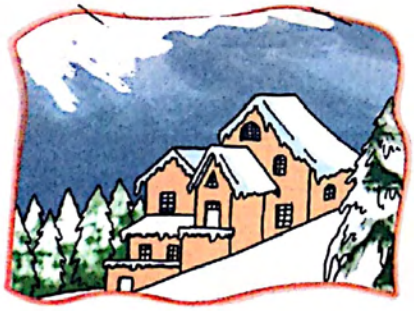

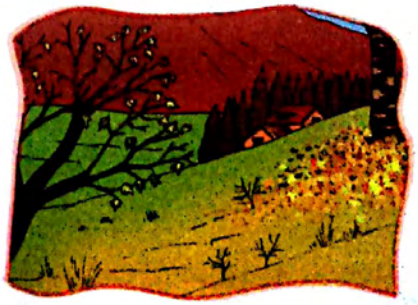

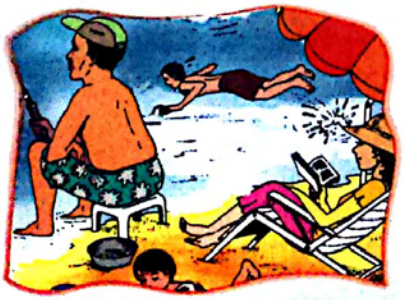

مشروع نماذج // يونس معبدي

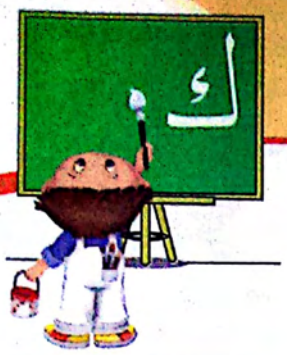

خط

ك ك ك

رياضيات

الأطوال

ضع الشجرة الطويلة في حيّز

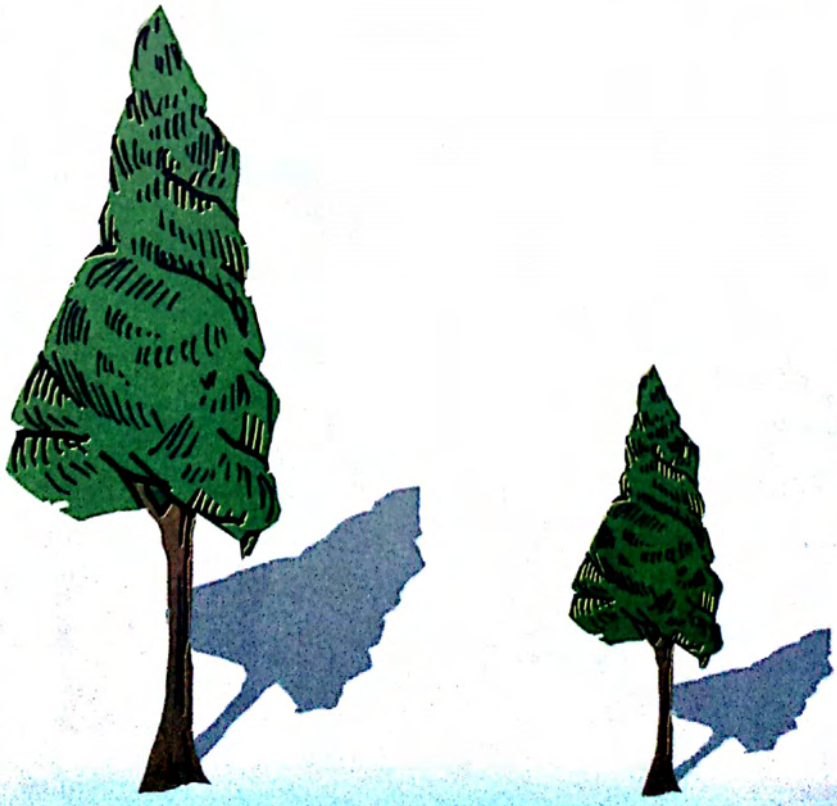

مشروع نماذج // يونس معبدي

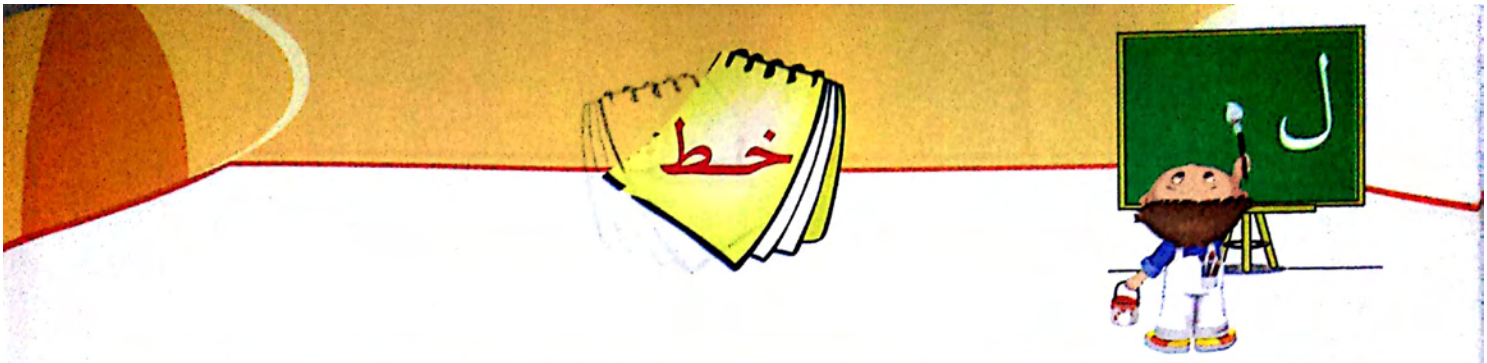

ل

ل

ل

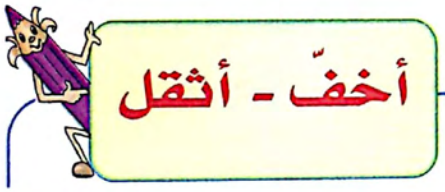

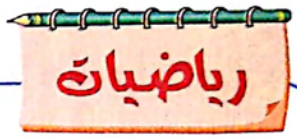

- لوّن بطاقة الحيوان الأخف باللون الأحمر.
- لوّن بطاقة الحيوان الأثقل باللون الأزرق.

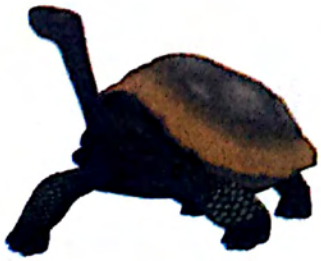

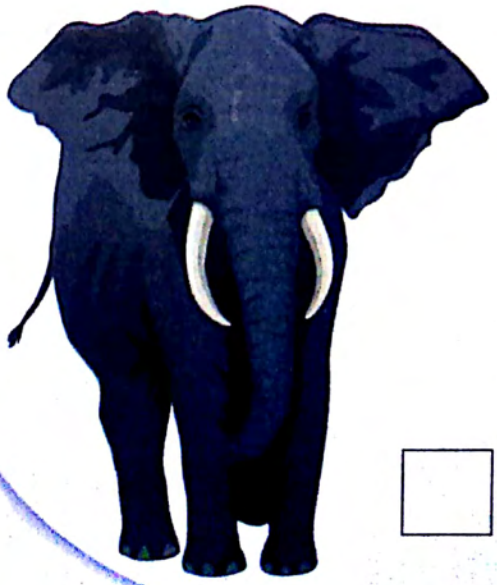

مشروع نماذج // يونس معبدي

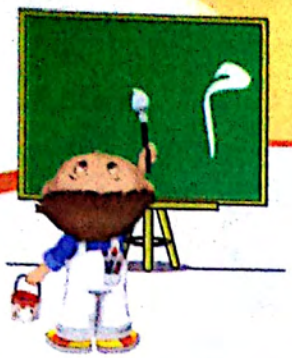

خط

م م م

رياضيات

أضيق - أوسع

- لوّن بطاقة السروال الأوسع باللون الأخضر.
- لوّن بطاقة السروال الأضيق باللون الأحمر.

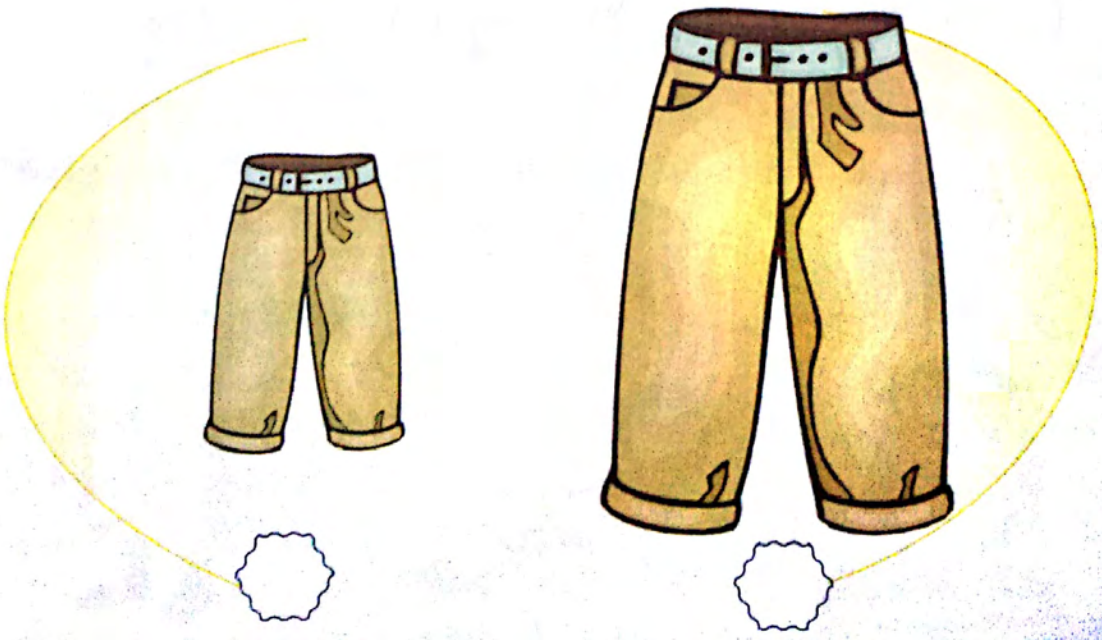

مشروع نماذج // يونس معبدي

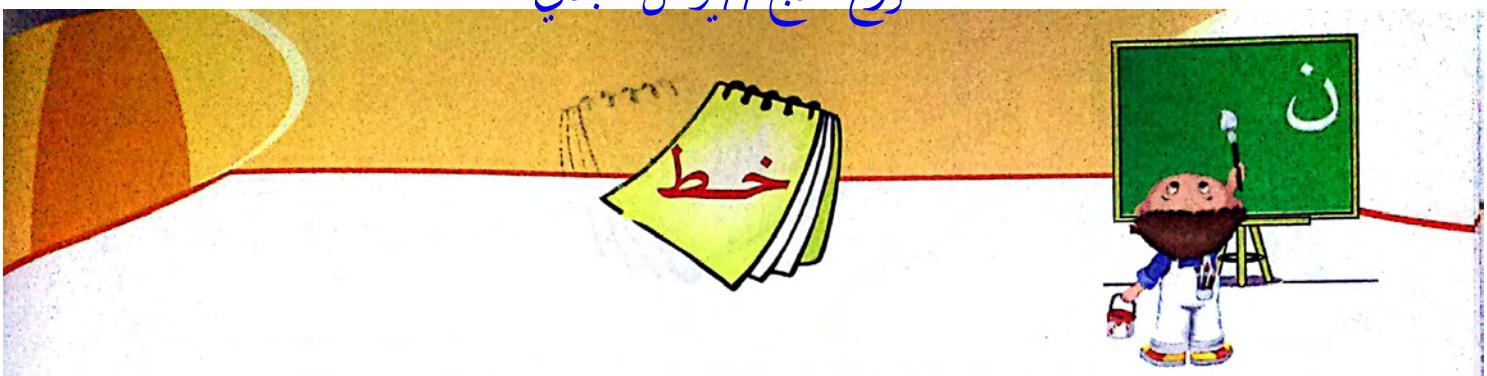

ن

ن

ن

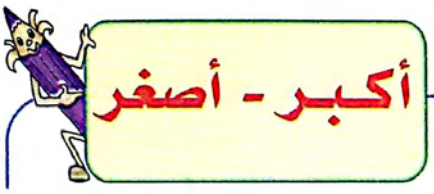

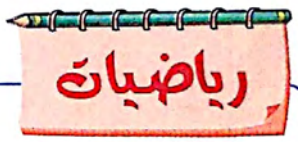

- ضع إشارة △ في خانة أكبر إنسان في هذه الصوّر.
- ضع إشارة × في خانة أصغر إنسان في هذه الصوّر.

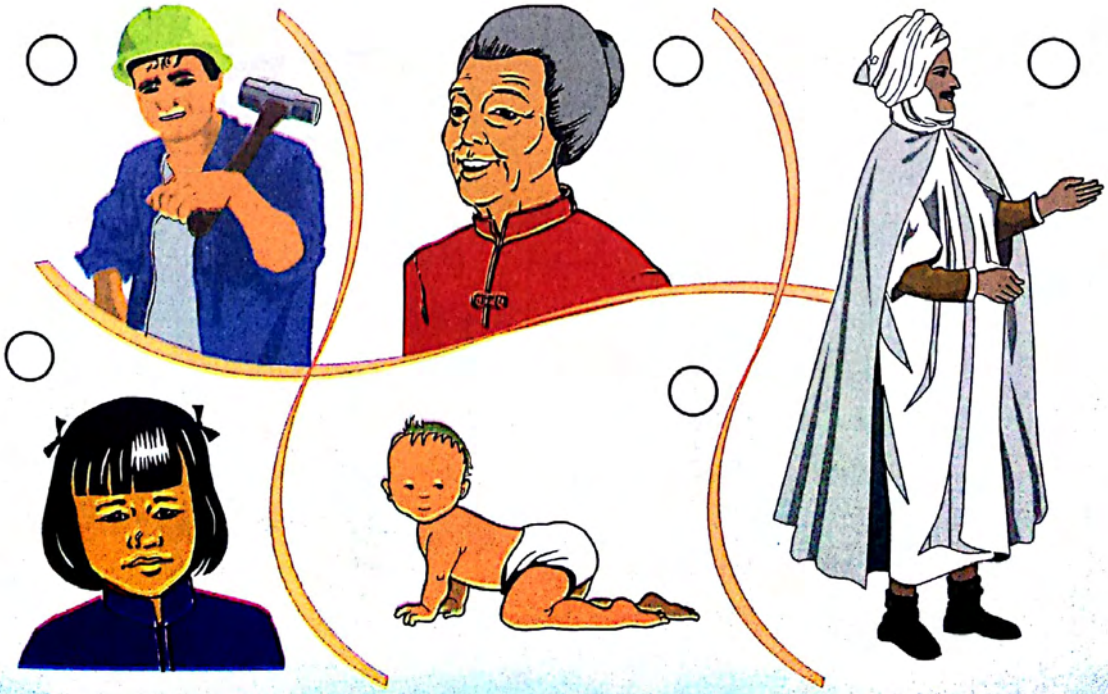

مشروع نماذج // يونس معبدي

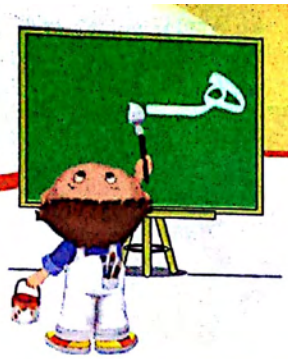

خط

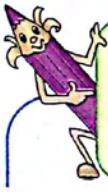

هـ

هـ

هـ

أكبر - أصغر - يساوي

رياضيات

◀ لوّن أكبر بطة باللّون الأحمر.

◀ لوّن أصغر بطة باللّون الأخضر.

◀ لوّن البطتين المتساويتين باللّون الأزرق.

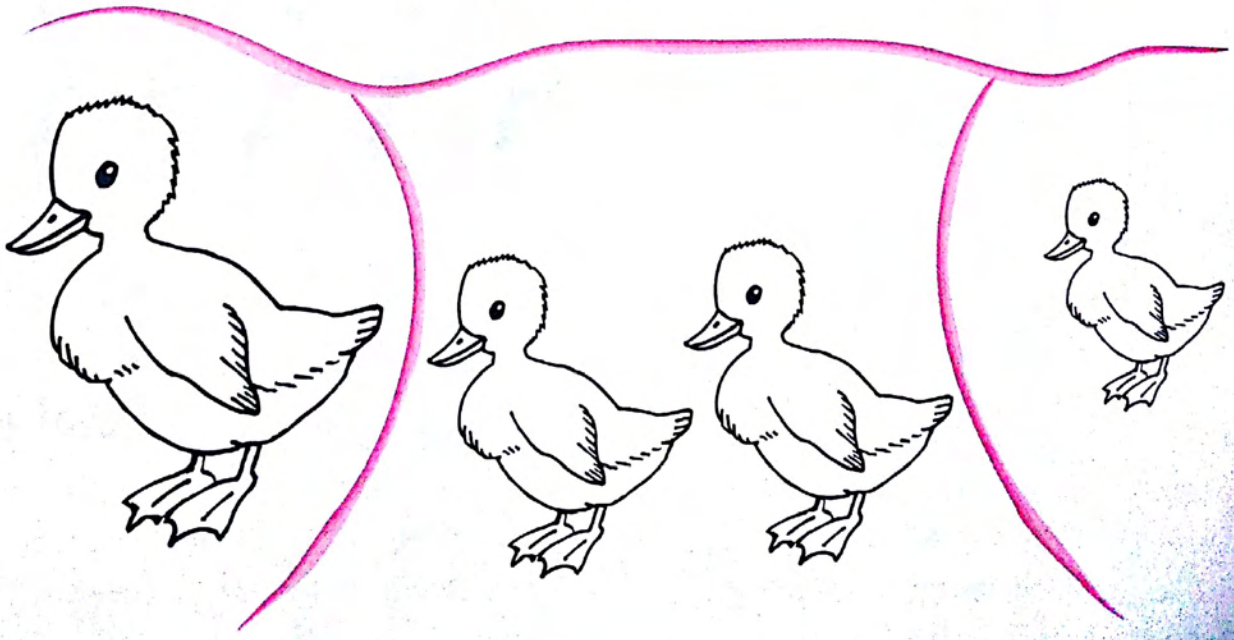

مشروع نماذج // يونس معبدي

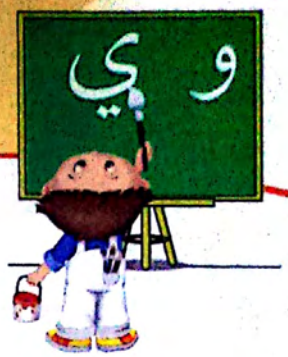

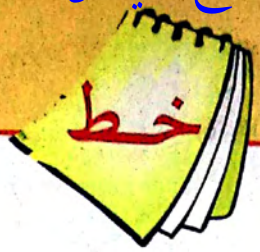

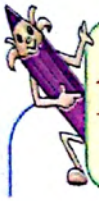

و

و

ي

الأعداد من 0 إلى 10

رياضيات

◄ اكتب عدد الطيور في كل خانة

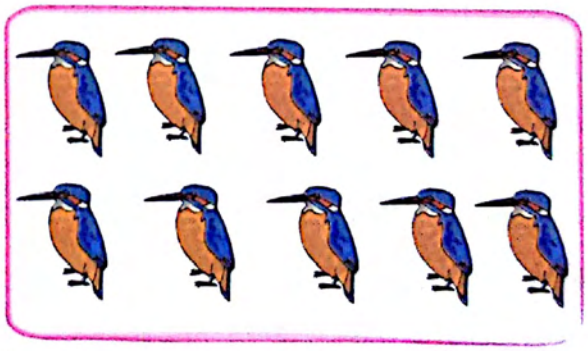

◄ أكمل

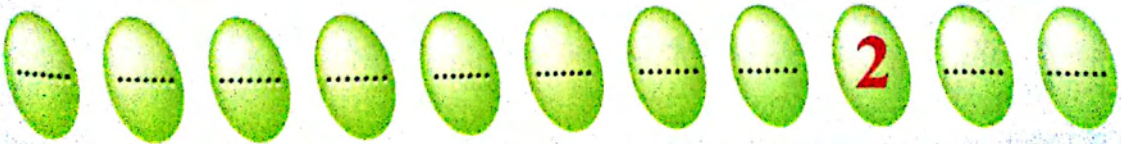

مشروع نماذج // يونس معبدي

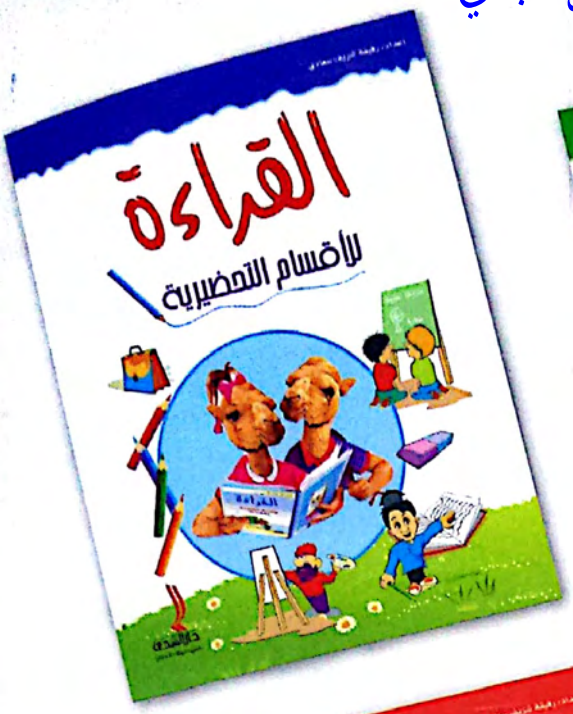

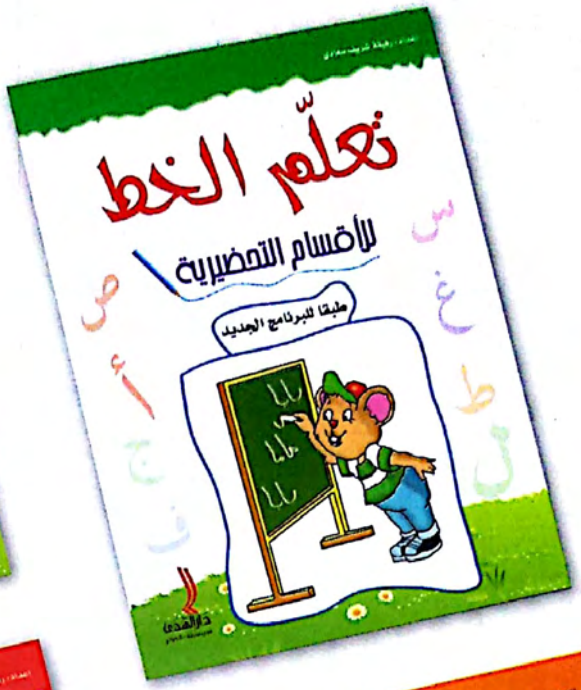

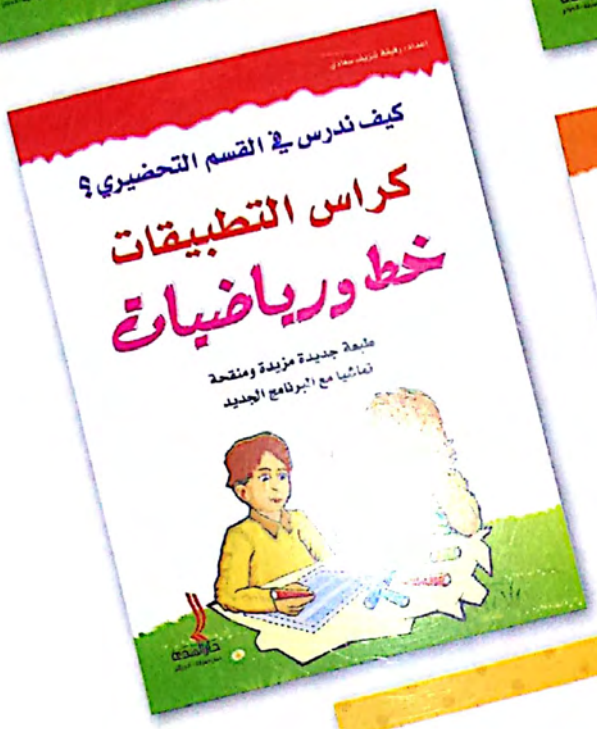

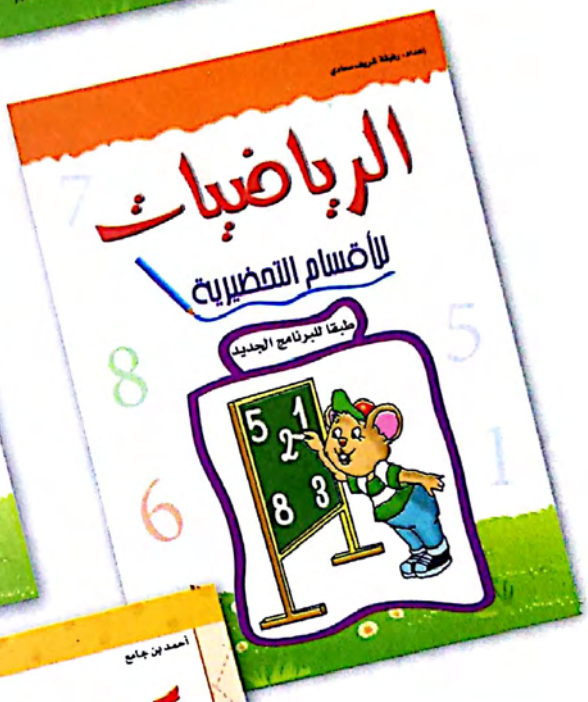

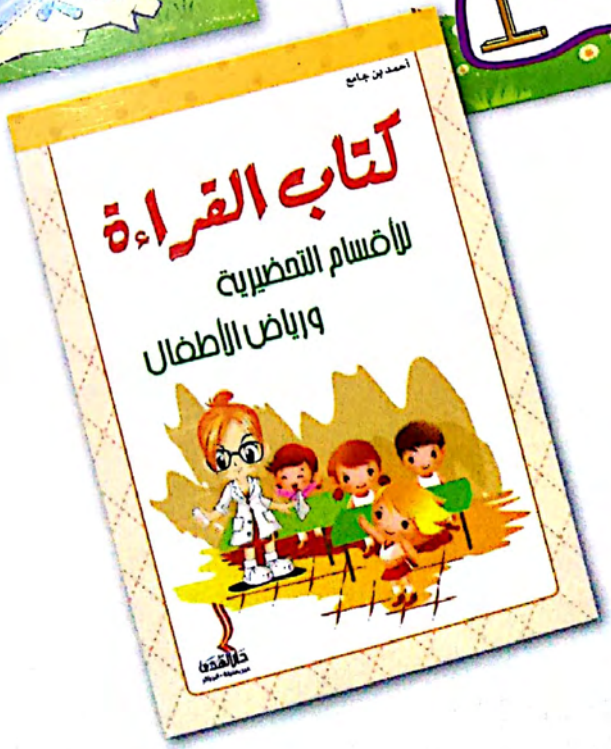

ISBN 9961 60 371 0
9 789961 603710